CREER
Creciendo con las Escuelas Rurales Multigrado del Perú

ANEXOS

Sesión Nº 4 - Matemática

"AGRUPAMOS Y CONTAMOS COLECCIONES"

Anexo 1:

¿QUÉ HAREMOS HOY?

Hoy aprenderemos a agrupar objetos según sus características comunes y los contaremos de diferentes formas para llevar la cuenta de cuántos tenemos.
Para ello:

1. **Recordamos** cómo contamos las semillas en el juego.
2. **Resolveremos** otra situación haciendo uso del conteo para agrupar.
3. **Aprenderemos** nuevas formas de agrupar y contar.
4. **Explican** la estrategia que usaron y las dificultades que tuvieron al resolver el desafío.

Anexo 2: Trayectoria 1

JUGAMOS CON SEMILLAS

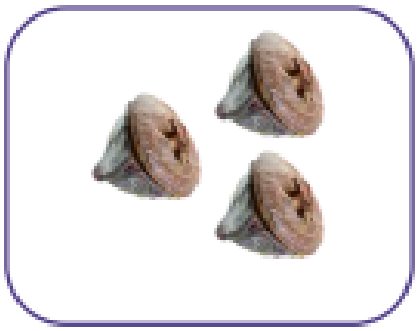

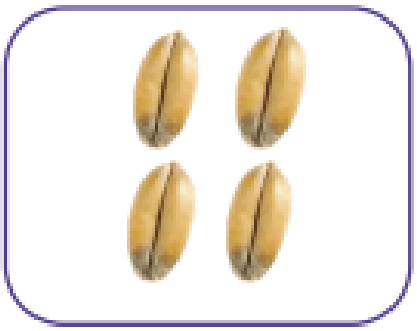

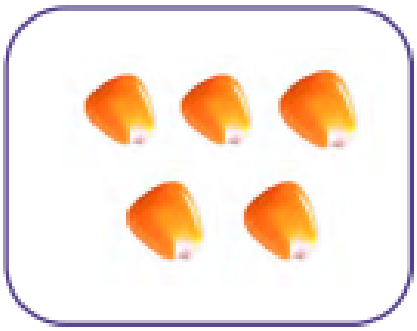

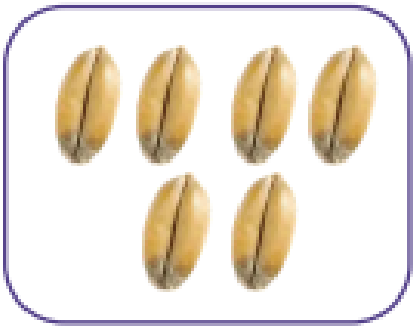

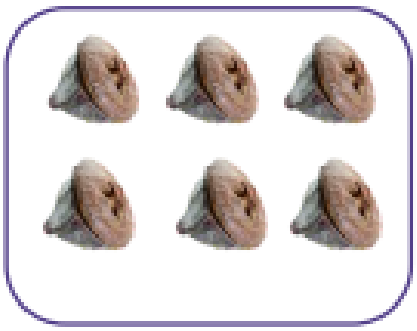

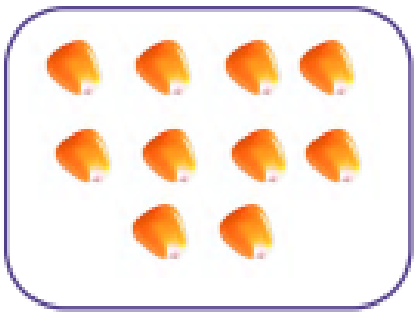

¿Cuantas semillas has contado?

Colorea el número correcto de semillas y luego coloca el número debajo.

Anexo 3: Trayectoria 2

JUGAMOS CON SEMILLAS

Cuenta las semillas y escribe el número del total en el cuadro de la derecha.

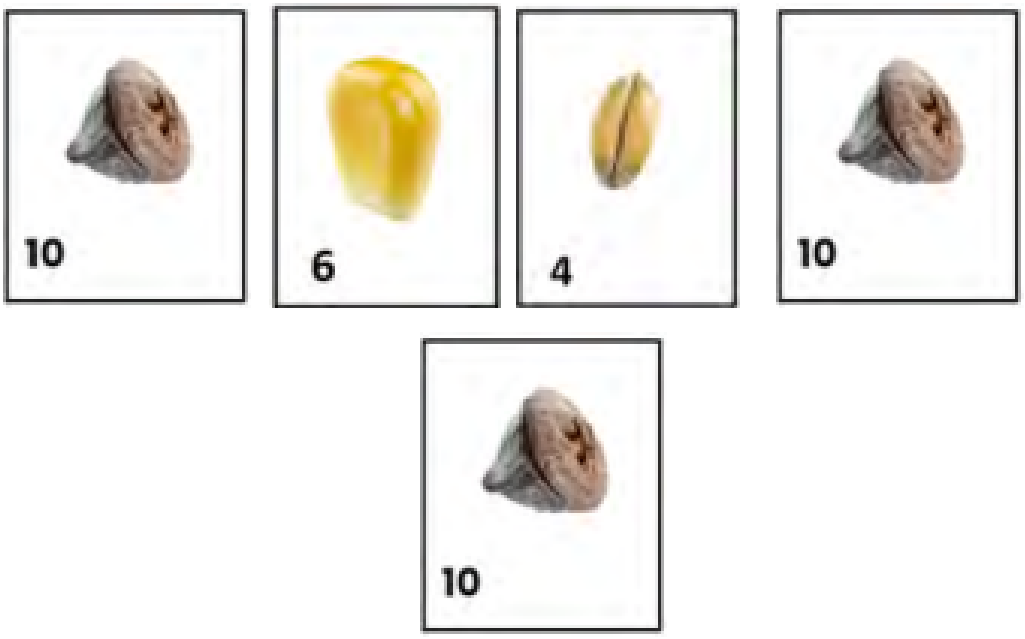

Total de semillas

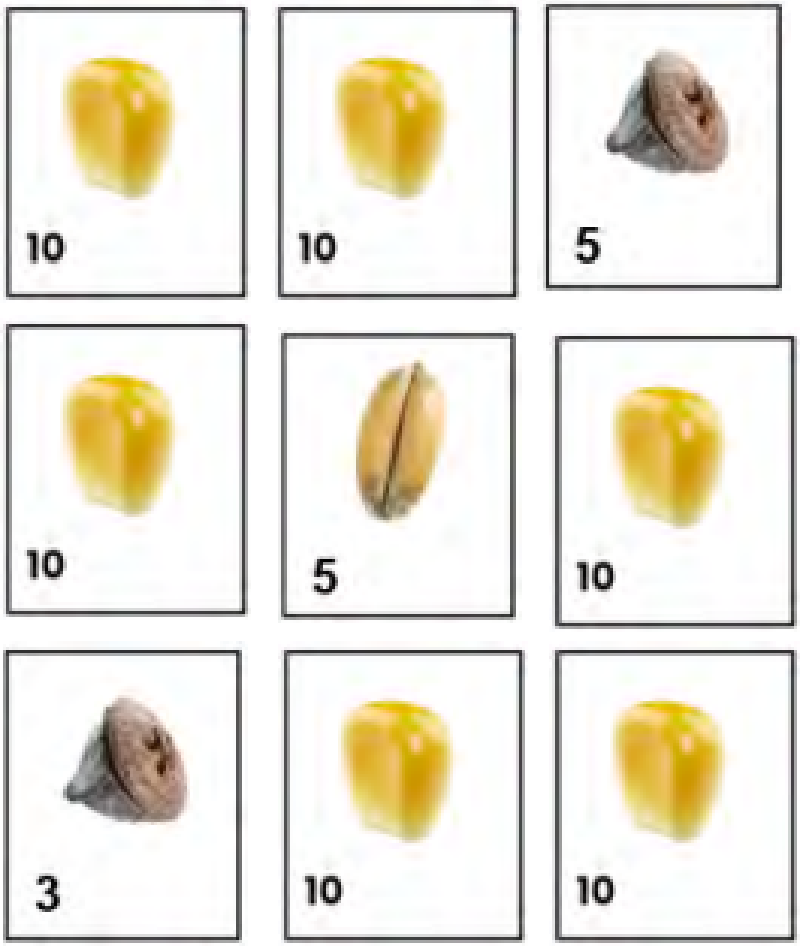

Total de semillas

Anexo 4 - Trayectoria 1

Reflexiono sobre mi aprendizaje

	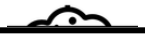	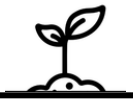	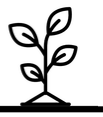	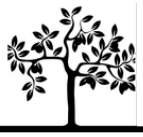
Puedo contar colecciones de hasta 10 objetos.				
Sé en qué colección hay más objetos y en cuáles hay menos objetos				
Puedo comparar colecciones de hasta 10 objetos.				
Puedo explicar a mis compañeros o profesores las cosas que hago para contar y comparar colecciones.				

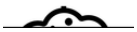 Necesito mucha ayuda.

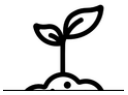 Todavía necesito ayuda de mi profesor o de algún compañero.

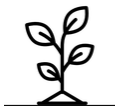 Lo aprendí.

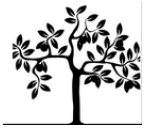 Lo aprendí y le puedo explicar a un compañero o compañera.

Anexo 5 - Trayectoria 2

Reflexiono sobre mi aprendizaje

	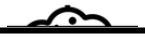	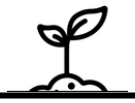	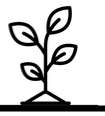	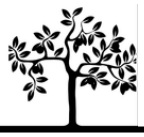
Puedo contar colecciones de hasta 2 cifras.				
Sé en qué colección hay más objetos y en cuáles hay menos objetos.				
Puedo comparar colecciones de hasta 2 cifras.				
Puedo contar de objetos de 10 en 10 y en unidades para saber cuanto hay en total.				
Puedo explicar a mis compañeros o profesores las cosas que hago para contar y comparar colecciones.				

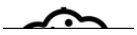 Necesito mucha ayuda.

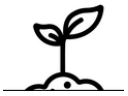 Todavía necesito ayuda de mi profesor o de algún compañero.

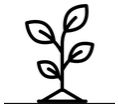 Lo aprendí.

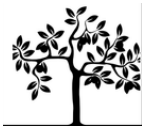 Lo aprendí y le puedo explicar a un compañero o compañera.

Anexo 6: Trayectoria 1 – Variante 1

CONTAMOS SEMILLAS

Cuenta las semillas y escribe el número correcto en el cuadro de de la derecha.

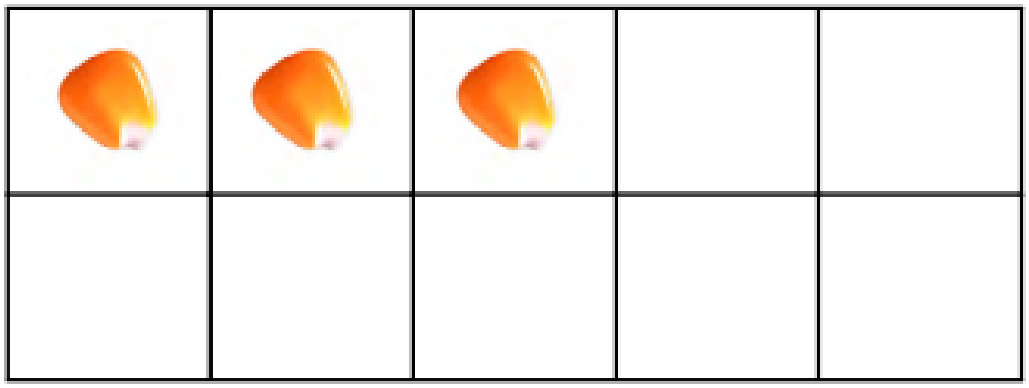

Semillas de maíz

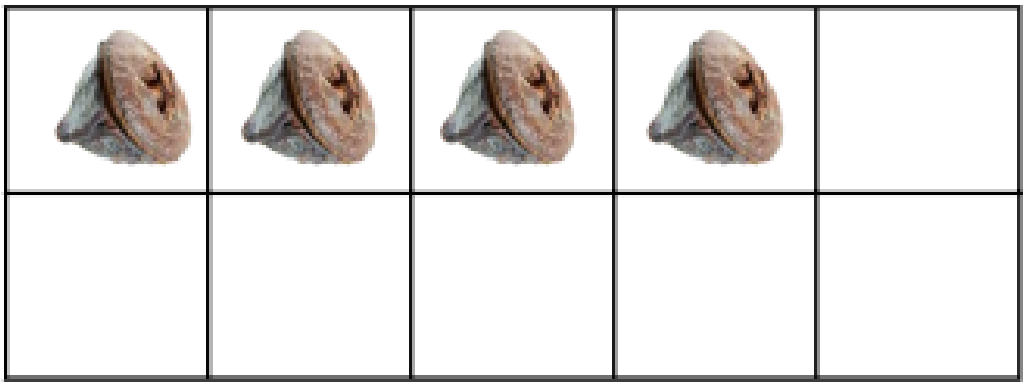

Semillas de eucalipto (pirinolas)

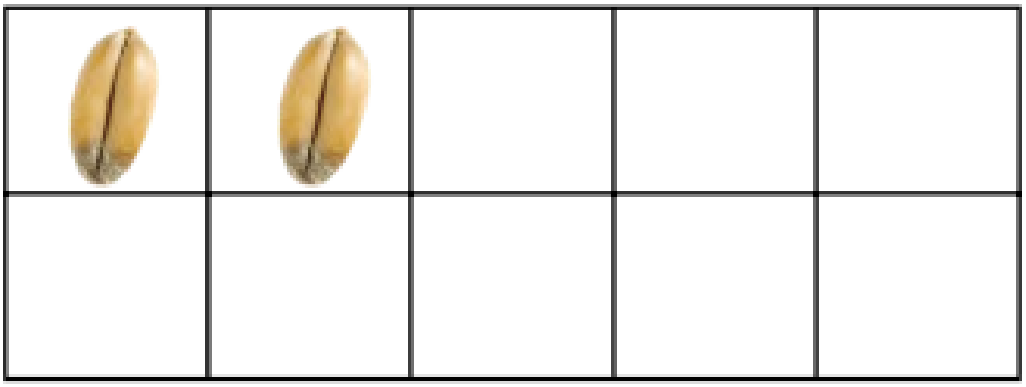

Semillas de trigo

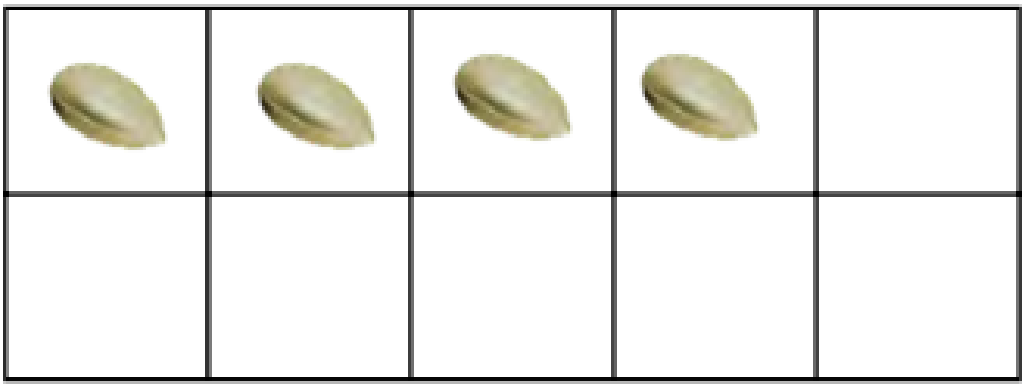

Semillas de limón

Anexo 7: Trayectoria 1 - Variante 2

CONTAMOS SEMILLAS

Cuenta las semillas y escribe el número correcto en el cuadro de de la derecha.

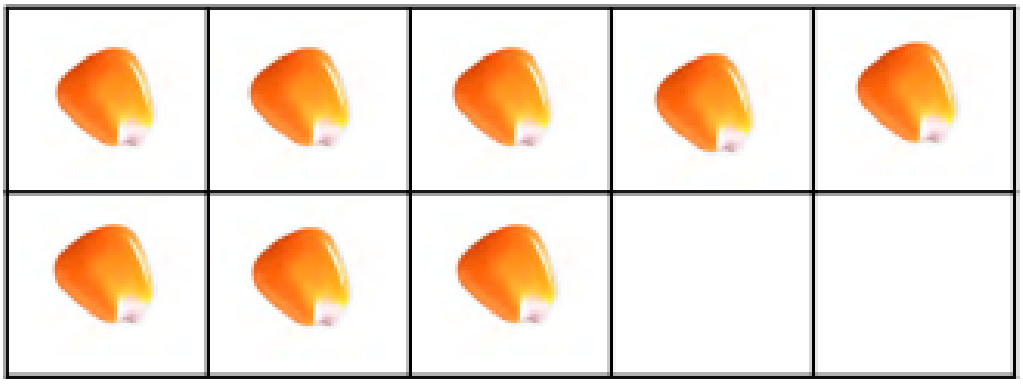

Semillas de maíz

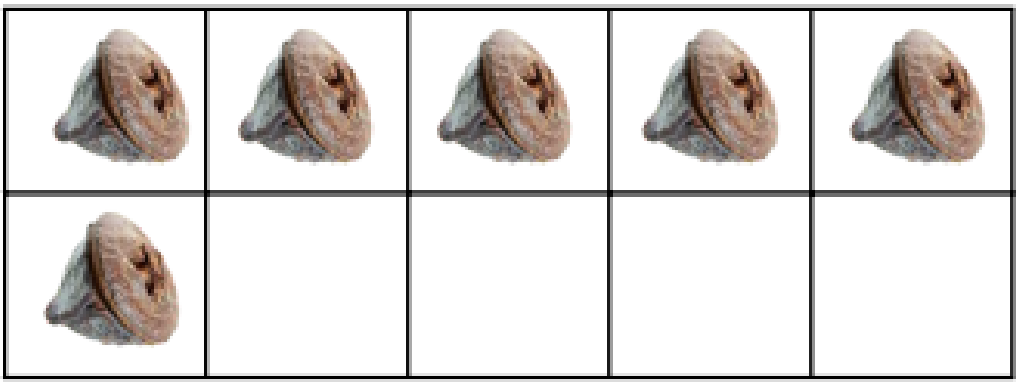

Semillas de eucalipto (pirinolas)

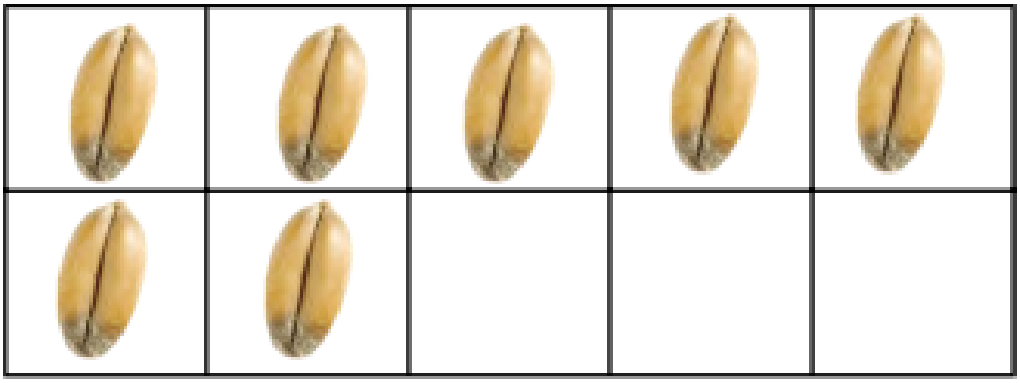

Semillas de trigo

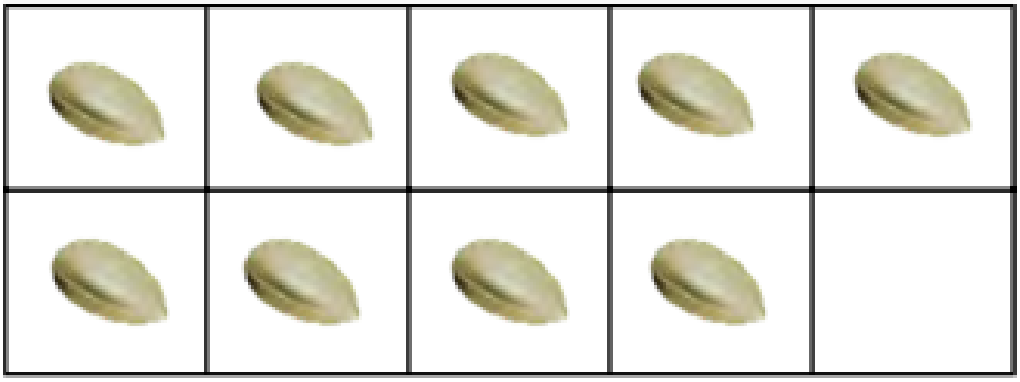

Semillas de limón

CONTAMOS SEMILLAS

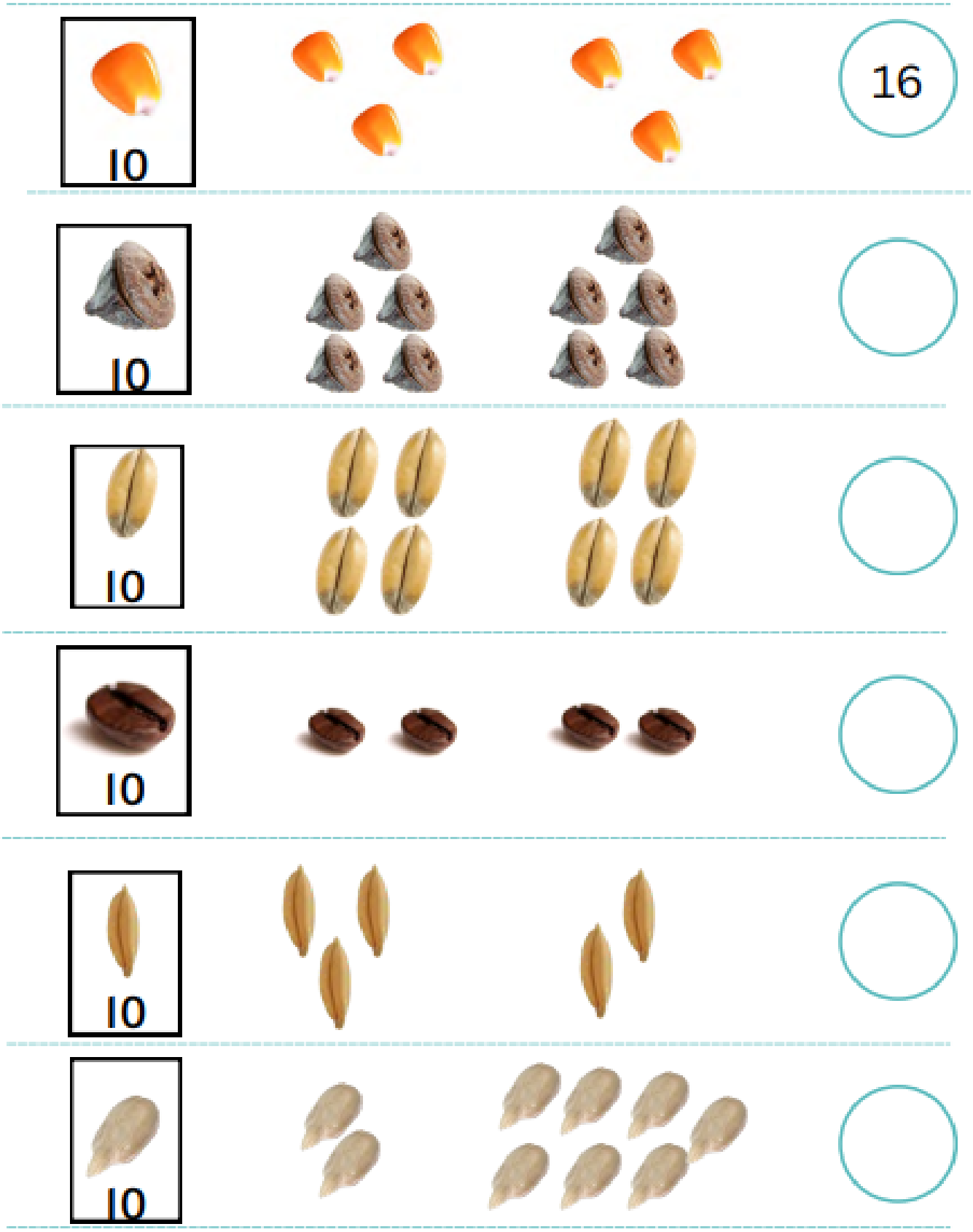

Cuenta y escribe el número total de semillas.

CONTAMOS SEMILLAS

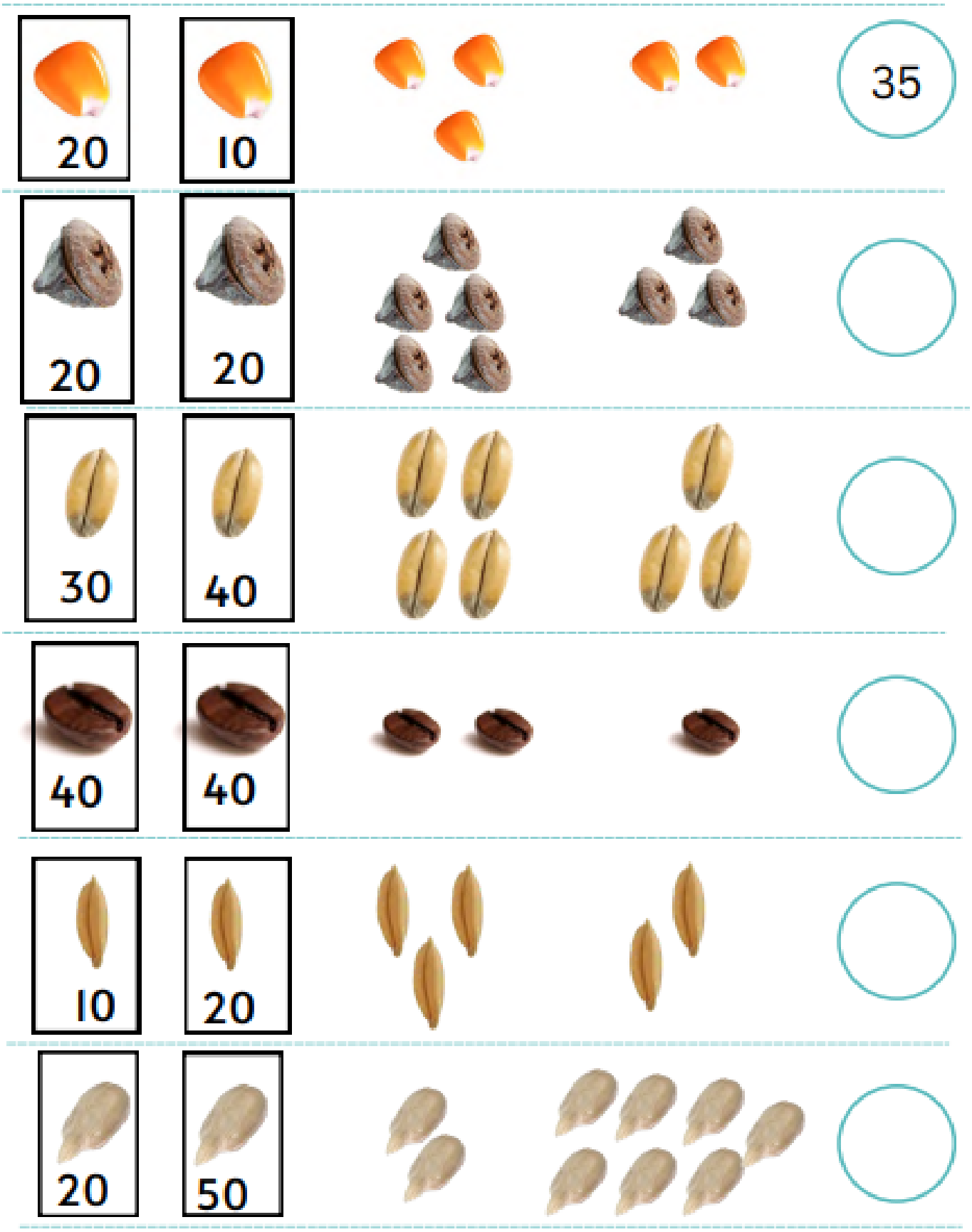

Cuenta y escribe el número total de semillas.

b.

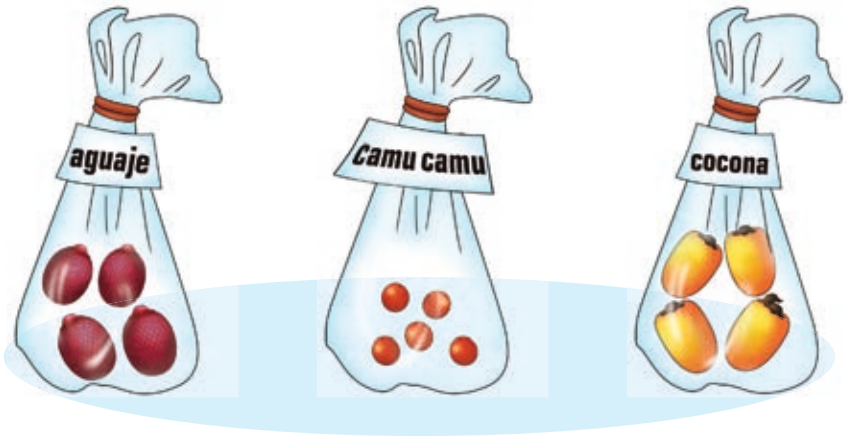

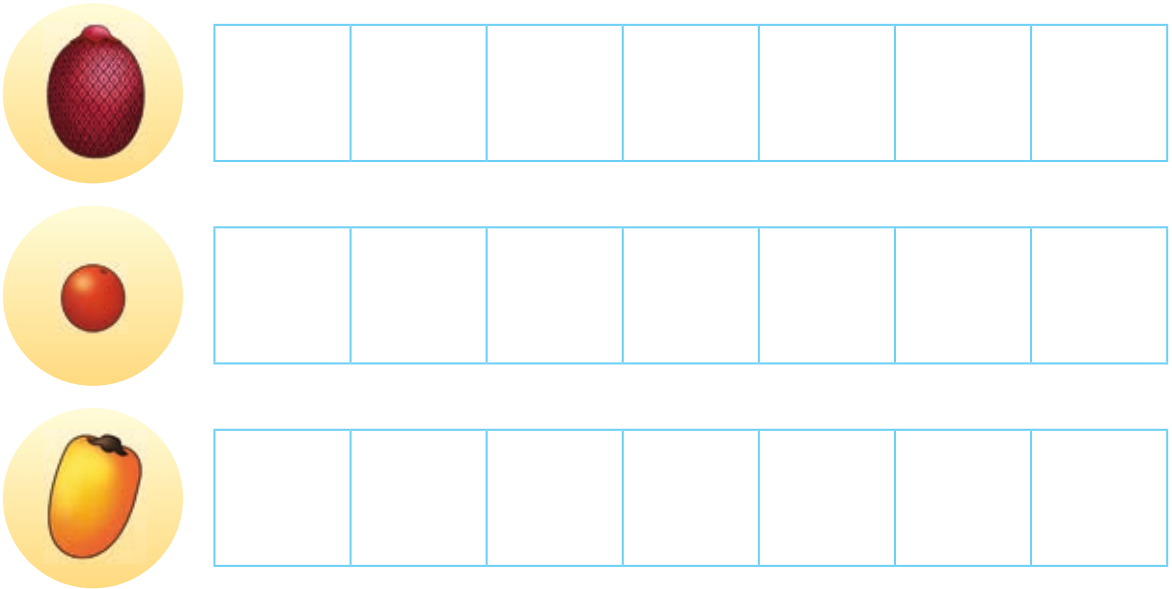

Pinto un cuadradito por cada fruta que se cosechó en la comunidad.

c. **Marco** con un visto ✓ los carteles correctos.

Hay **más** 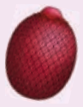 **que** 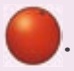 . ◯

Hay **menos** 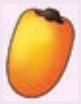 **que** 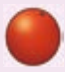 . ◯

Hay **tantos** 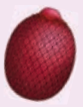 **como** 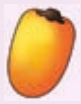 . ◯

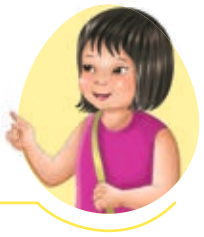

Se usan las expresiones *más que*, *menos que* y *tantos como* para comparar cantidades.

Mat 1 U1 (09-42) OKK.indd 26 9/22/20 6:53 PM

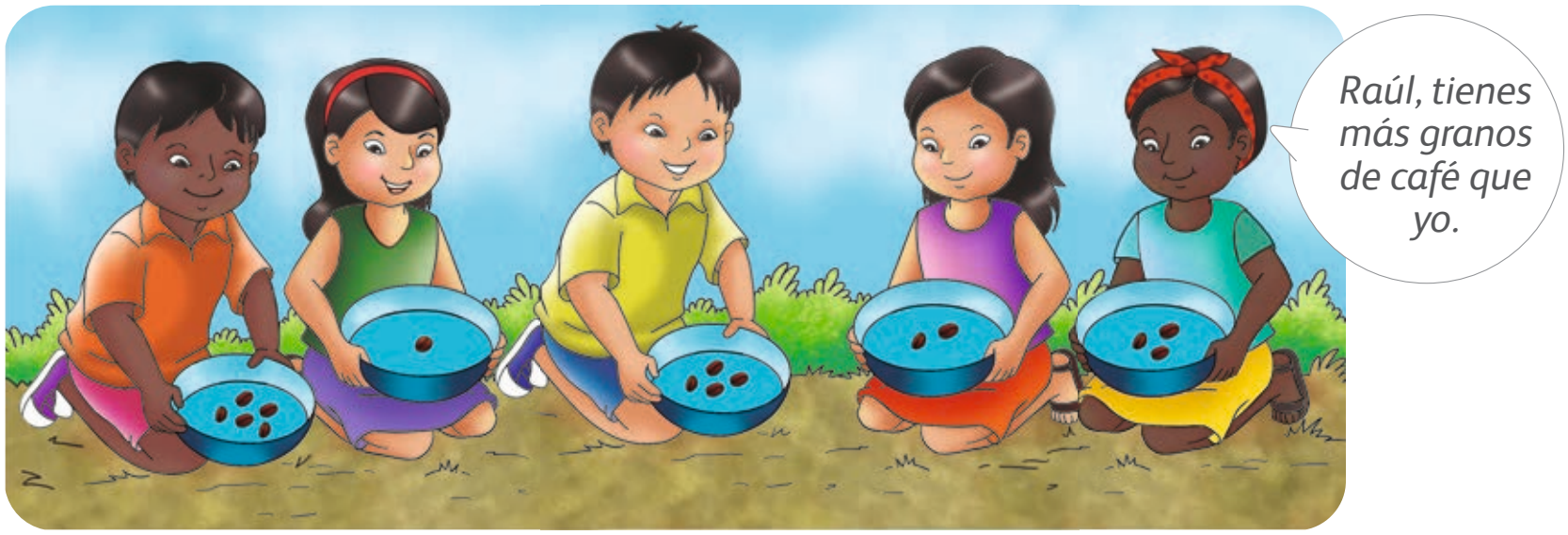

5 **Respondemos**. Carmela y sus compañeras y compañeros cuentan granos de café tostado. ¿Cuántos granos de café tiene cada uno?

a. **Pintamos** según la cantidad de granos de café que tiene cada niña o niño.

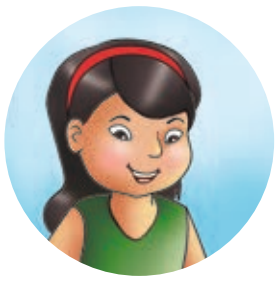

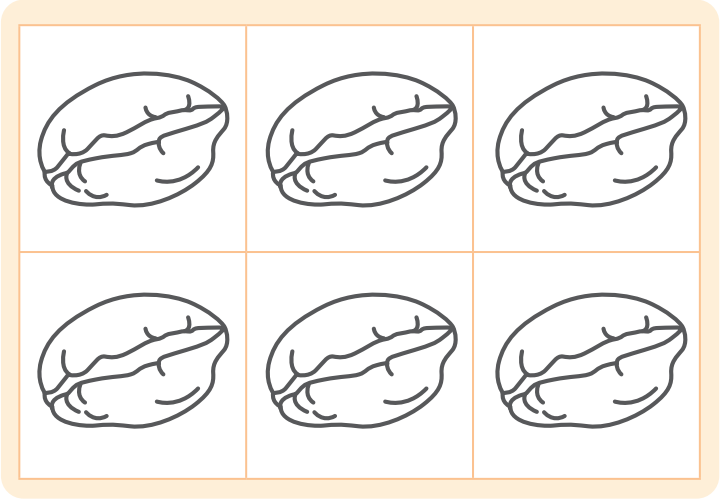

- Mónica tiene _____ granos de café.

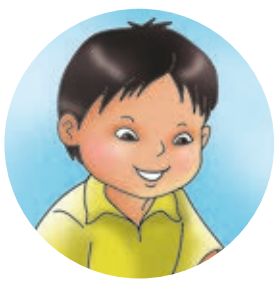

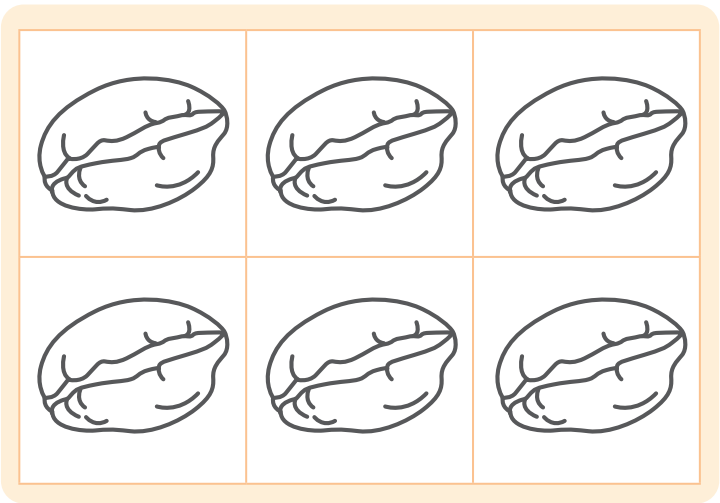

- Raúl tiene_____ .

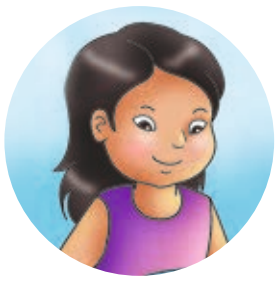

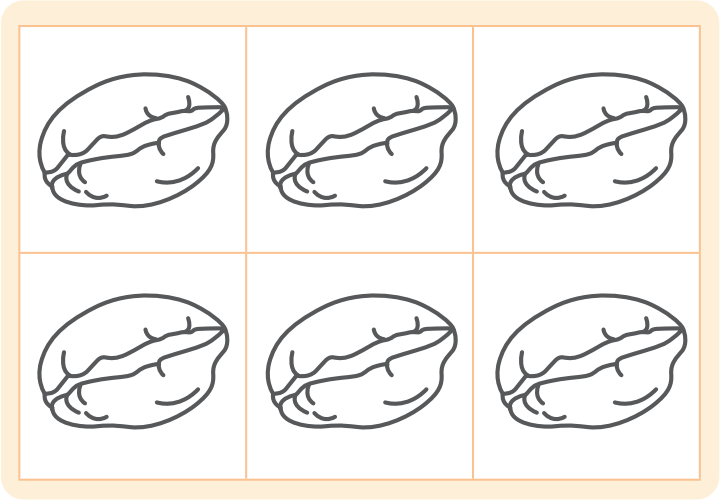

- Carmela tiene_____ .

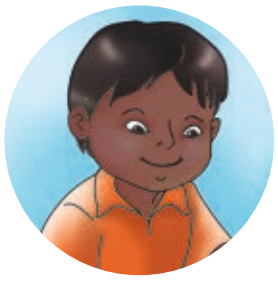

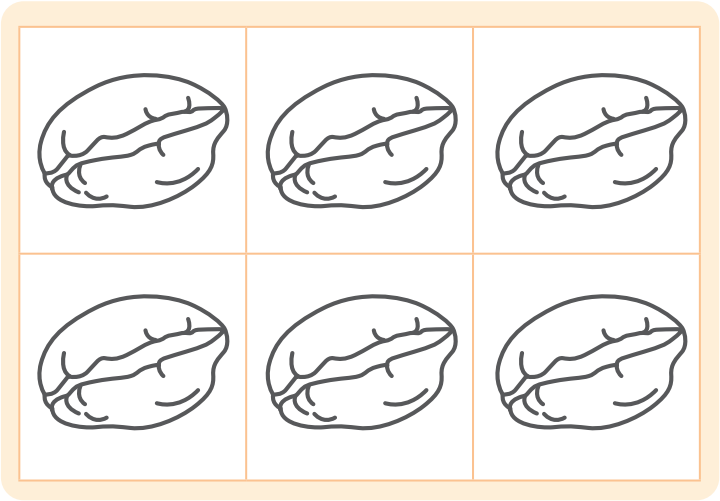

- Juan tiene_____ .

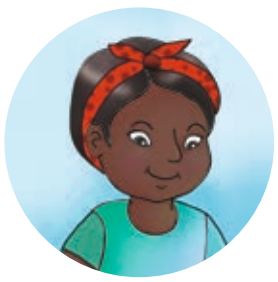

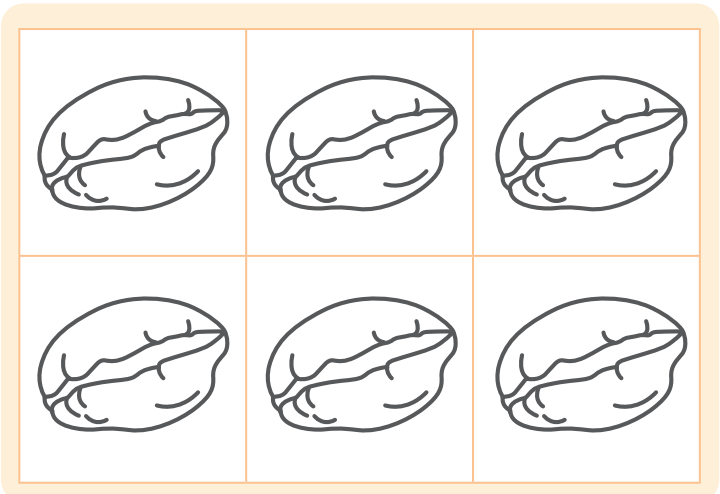

- Rosa tiene_____ .

Mat 1 U1 (09-42) OKK.indd 29 9/22/20 6:53 PM

b.

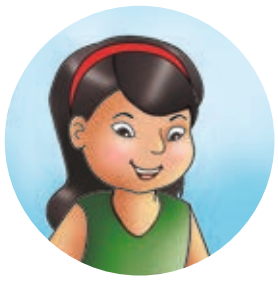

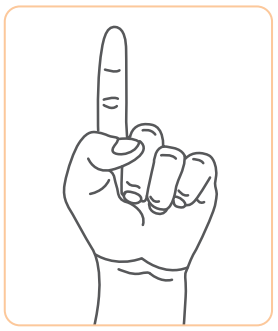

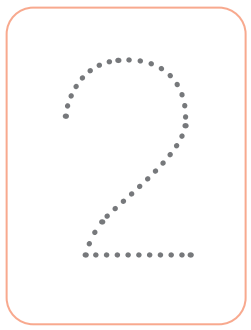

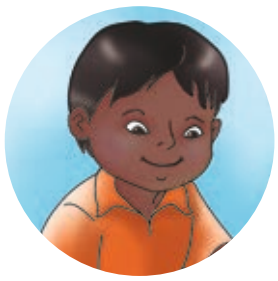

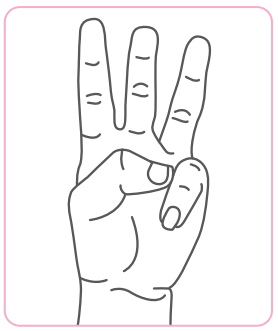

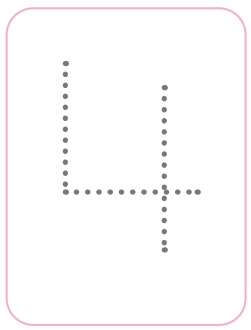

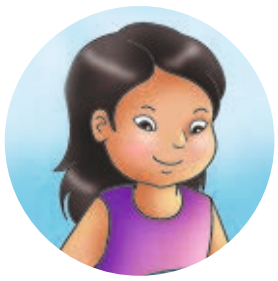

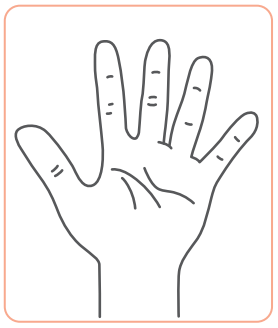

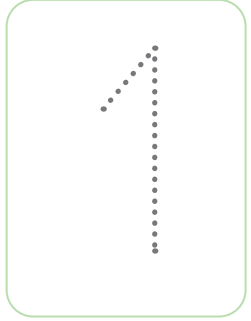

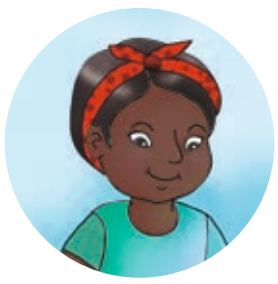

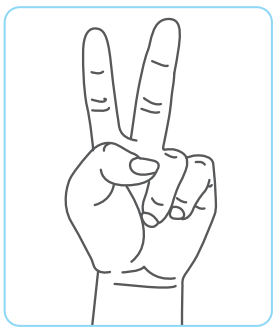

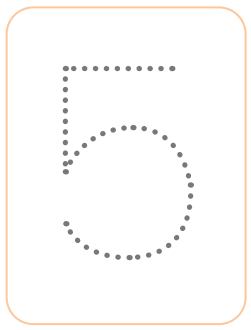

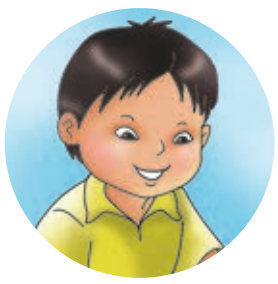

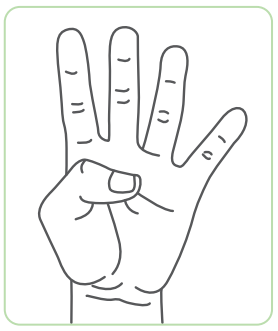

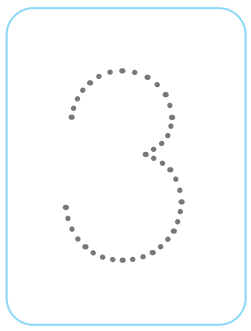

Uno con una a cada niño con la mano y el número que indican la cantidad de granos de café que tiene.

Mat 1 U1 (09-42) OKK.indd 30 9/22/20 6:53 PM

4

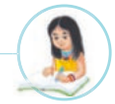

Leo. Raúl ordena algunos granos de cacao para venderlos en la feria del domingo que se organiza en su comunidad. ¿Cuántos granos de cacao tiene?

a.

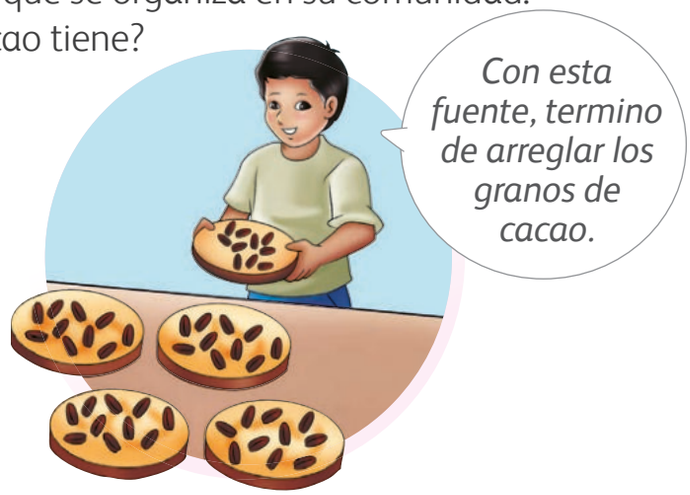

Cuento la cantidad de granos de cacao.

b.

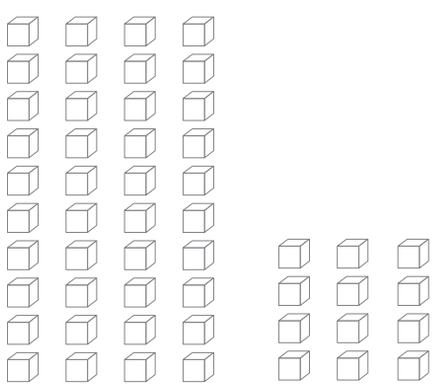

Pinto las decenas y las unidades que representan la cantidad de granos de cacao que tiene Raúl. Luego, **escribo** el número en el tablero.

D	U

- **Escribo** cómo se lee el número. _____
- **Completo** el cuadro con los números y **llego** hasta la cantidad de granos de cacao que tiene Raúl.

					1					
			10							
						24				
									38	
40				44						

Respondo. Raúl tiene ____ granos de cacao.

Mat 3 U1 (08-41).indd 24 9/23/20 6:22 PM

5 **Leo**. En la feria, Raúl observó los productos que otros pobladores llevaron para vender y anotó en algunas hojitas las cantidades que había de cada uno. Pero, al volver a casa, las hojitas se le desordenaron.

a.

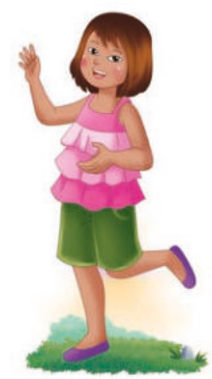

Relaciono ambas columnas para ayudar a Raúl.

veinticuatro ○	○ 38
treinta y dos ○	○ 44
veintisiete ○	○ 15
treinta y ocho ○	○ 27
quince ○	○ 24
cuarenta y cuatro ○	○ 32

b.

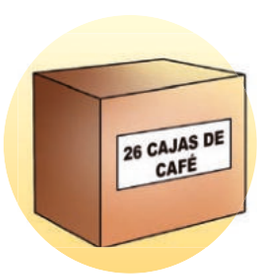

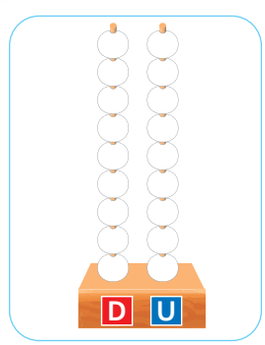

Represento en el ábaco la cantidad escrita en cada caja. Luego, **escribo** cómo se lee.

En palabras: _____

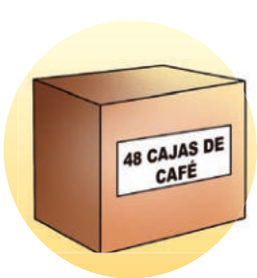

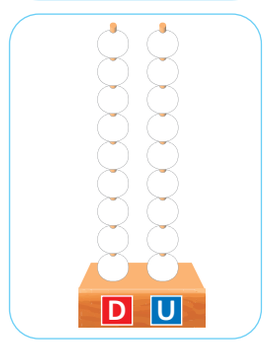

_____

En palabras: _____

_____

Mat 3 U1 (08-41).indd 25 9/23/20 6:23 PM

6 **Agrupamos** con una formando decenas. Luego, **escribimos** en cifras y palabras.

a.

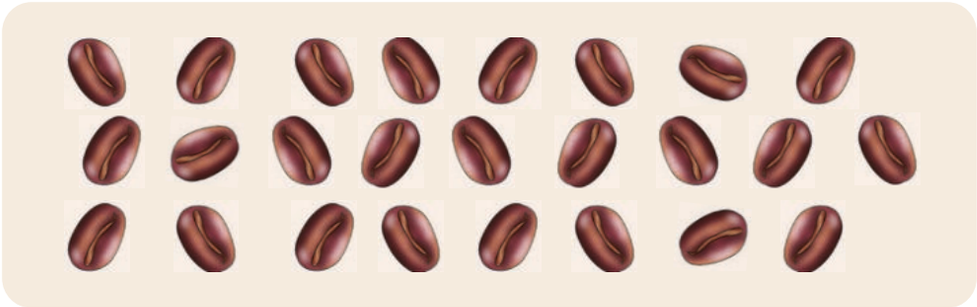

En cifras: _____

En palabras: _____

D	U

b.

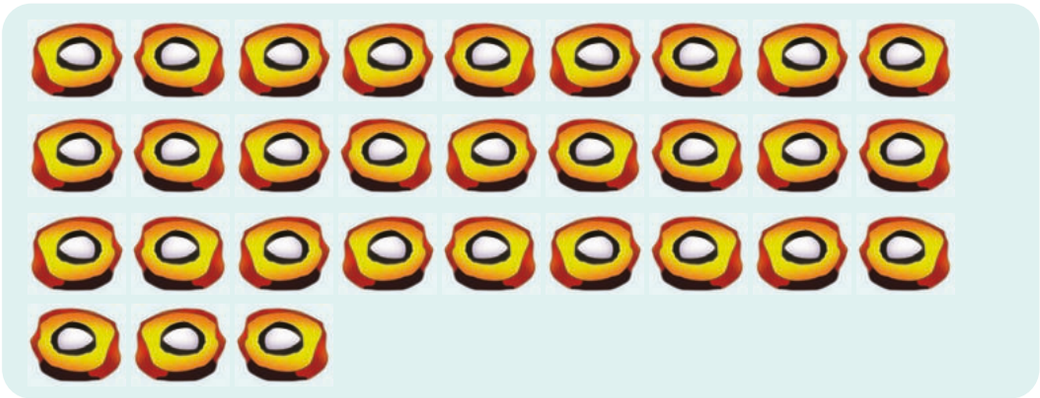

En cifras: _____

En palabras: _____

D	U

c.

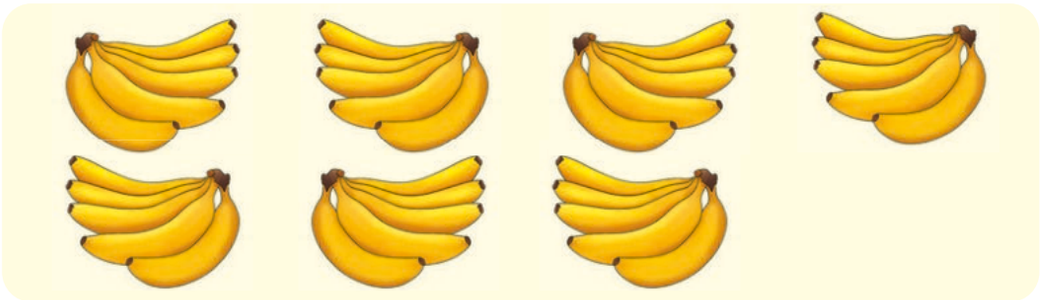

En cifras: _____

En palabras: _____

D	U

d.

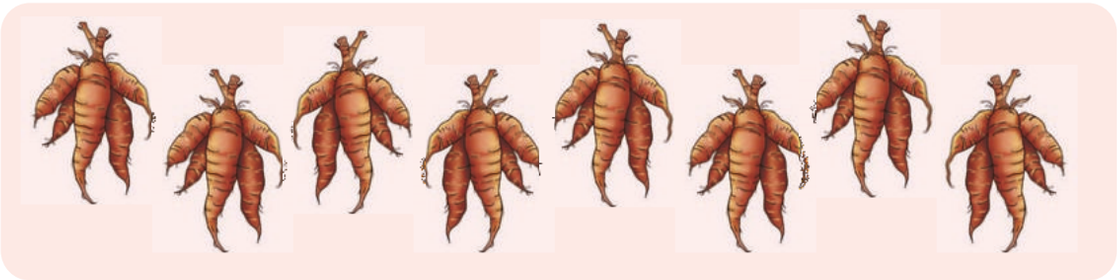

En cifras: _____

En palabras: _____

D	U

e.

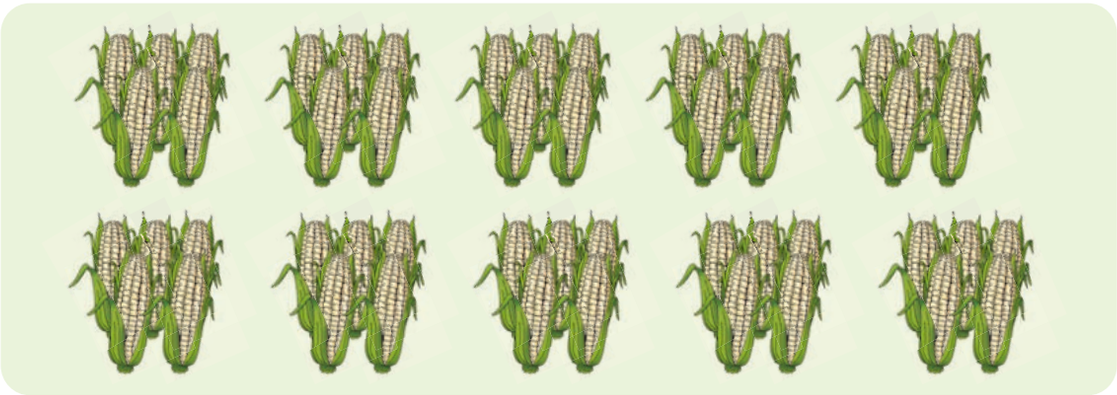

En cifras: _____

En palabras: _____

D	U

f.

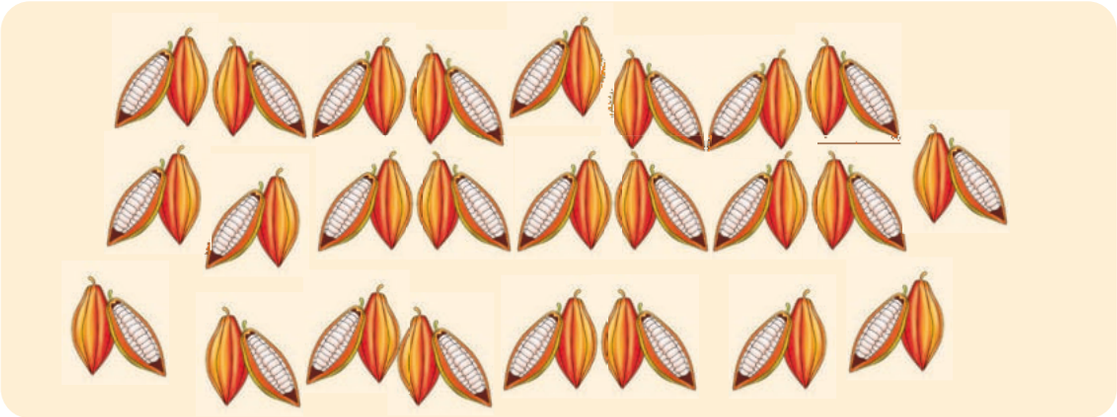

En cifras: _____

En palabras: _____

D	U

Mat 3 U1 (08-41).indd 27 9/23/20 6:23 PM