CREER
Creciendo con las Escuelas Rurales Multigrado del Perú

ANEXOS

Sesión Nº 1 - Matemática

"APRENDEMOS A CONTAR Y COMPARAR NÚMEROS"

Anexo 1

¿Qué número es?

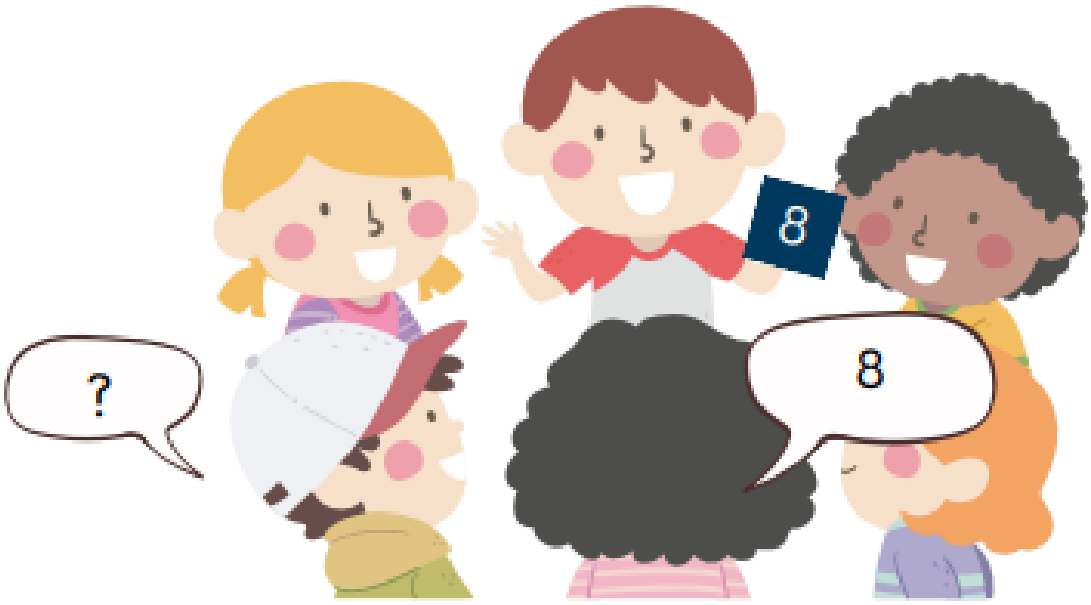

¿Qué necesitas para jugar?

- Tarjetas con números.
- Una bolsa de frijolitos o lentejitas.

¿Cómo jugamos?

1. Uno de nosotros muestra las tarjetas una a una.
2. El resto leen la cantidad o el número que hay en la tarjeta y lo dicen en voz alta.
3. Gana un frejolito el que lo dice más rápido y bien.
4. Al final gana la persona que más frijolitos tiene.

Anexo 2

Tarjetas del juego

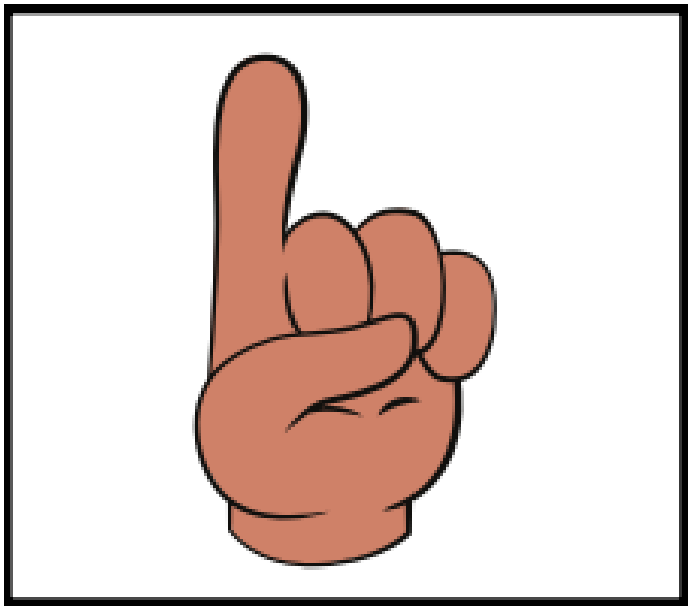

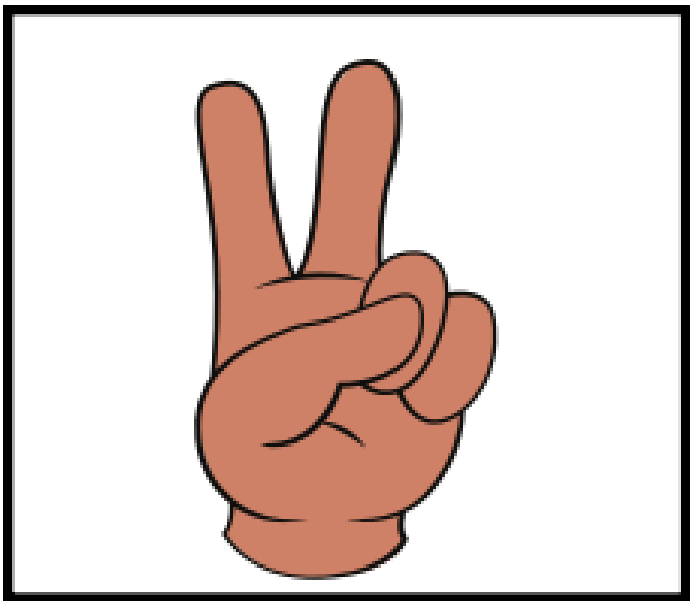

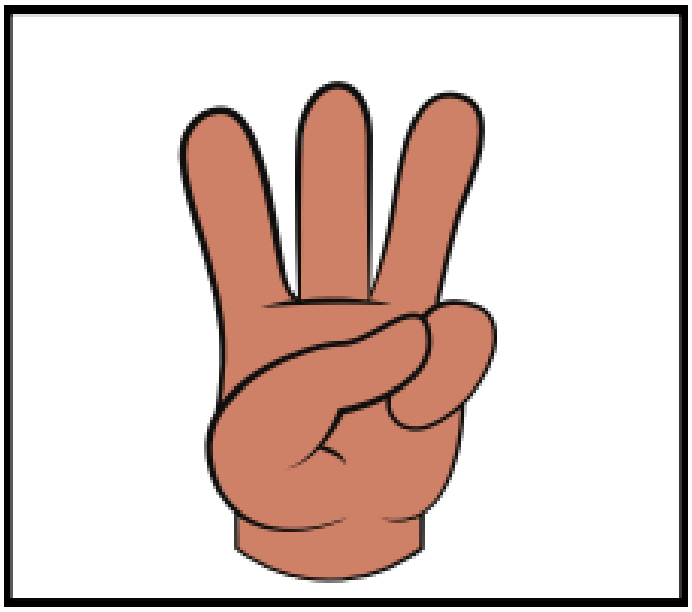

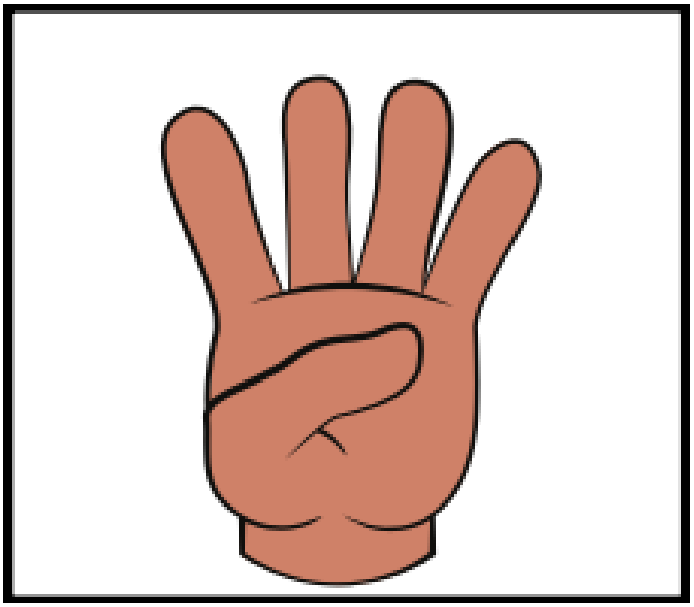

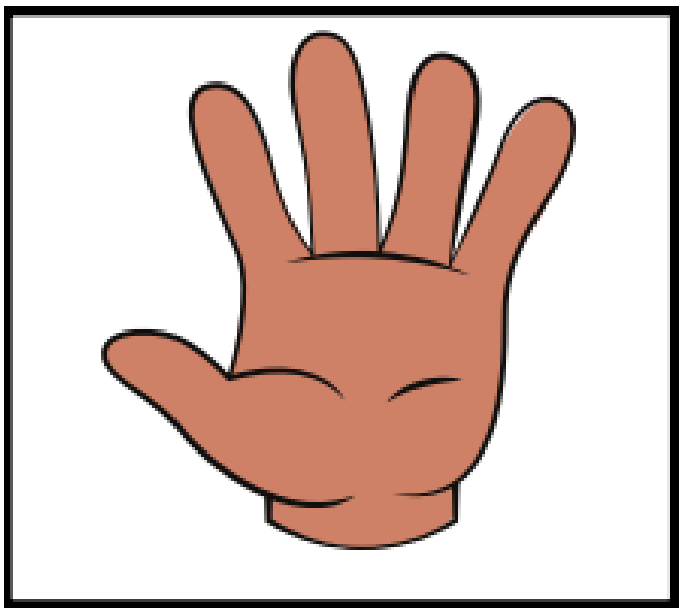

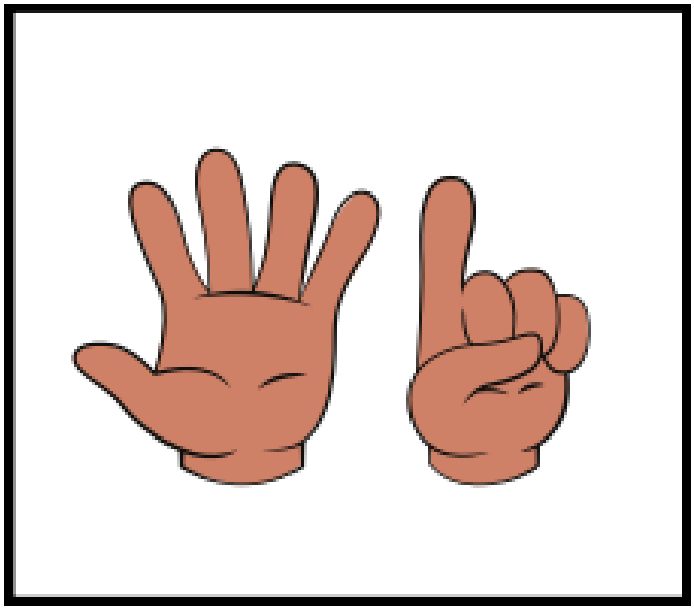

Anexo 2

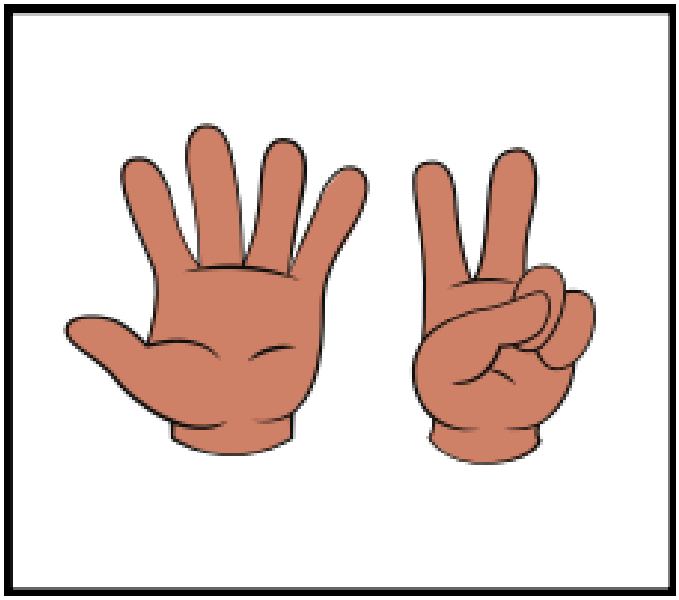

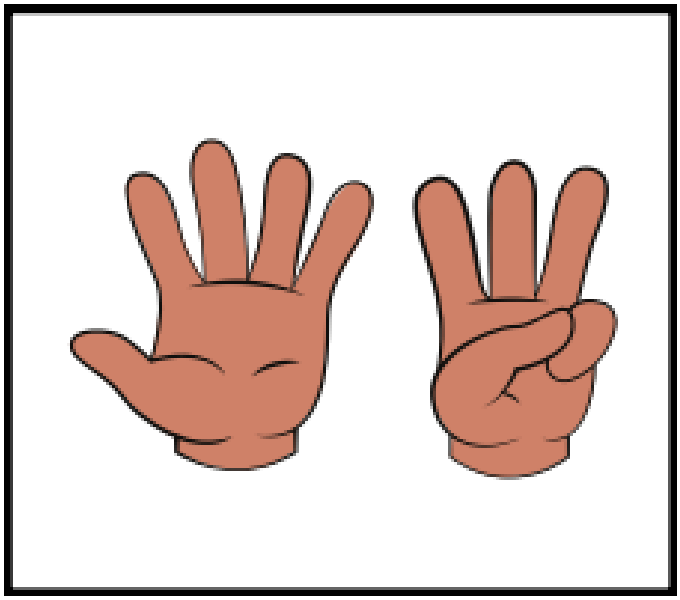

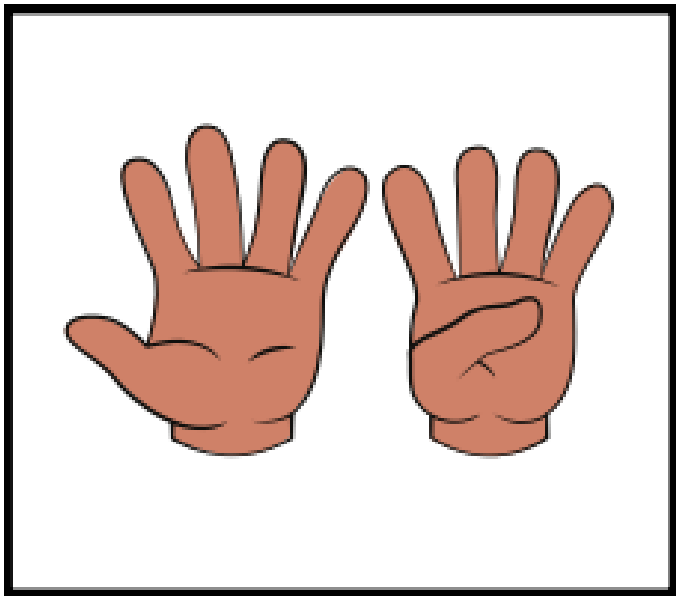

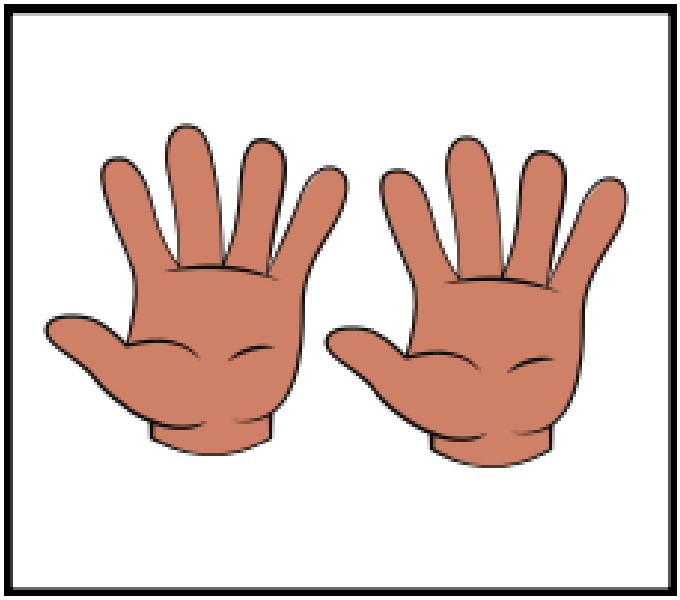

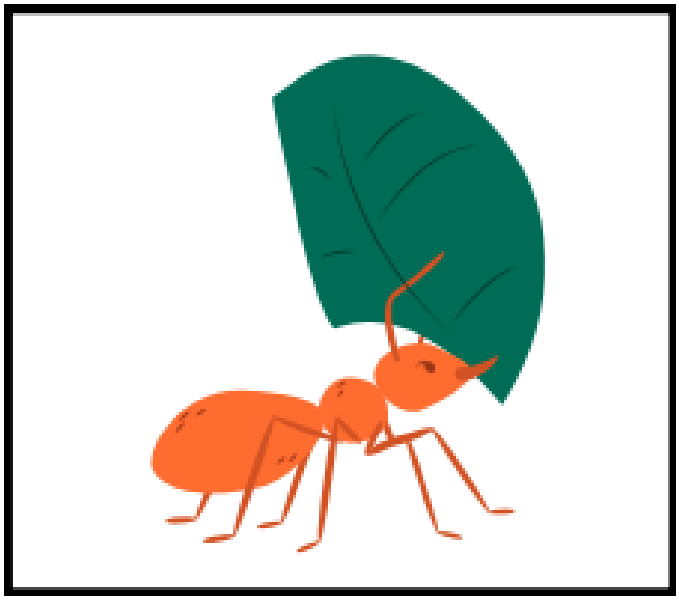

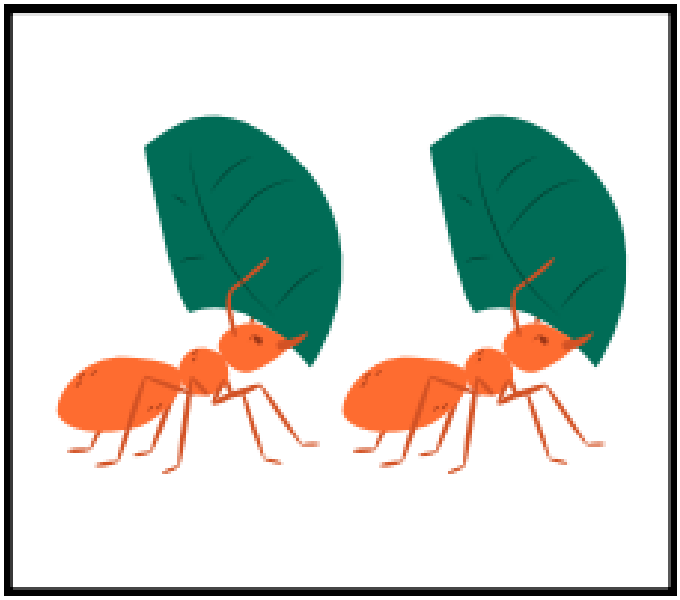

Anexo 2

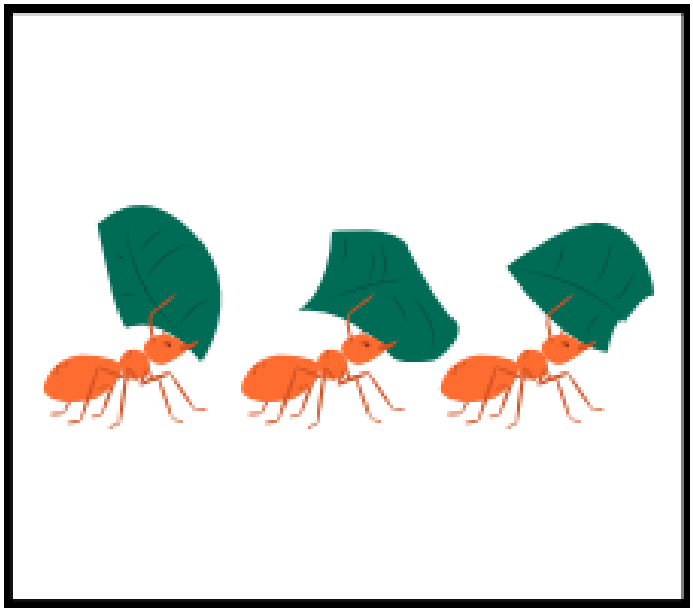

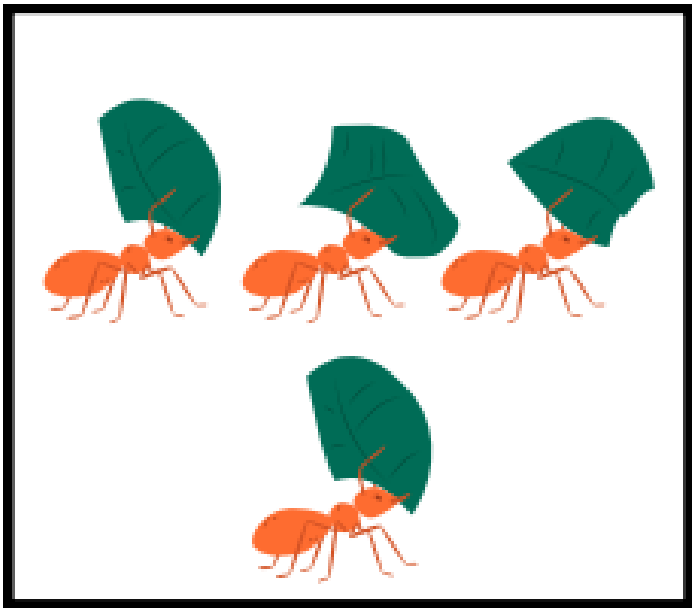

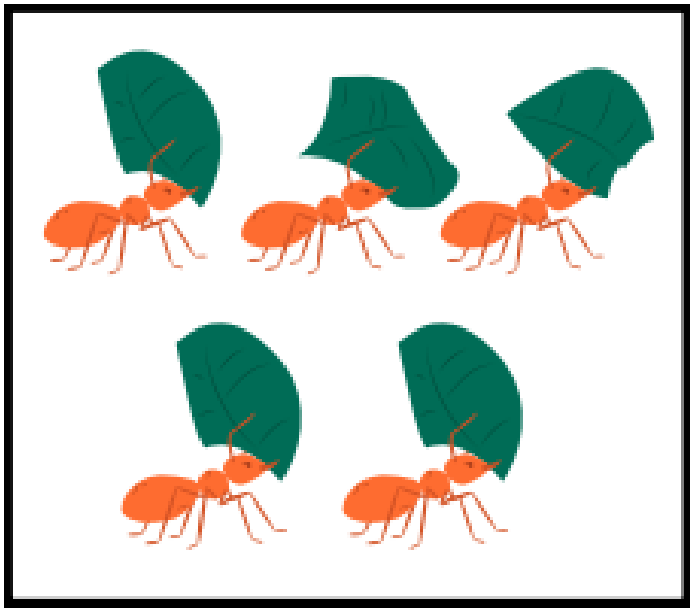

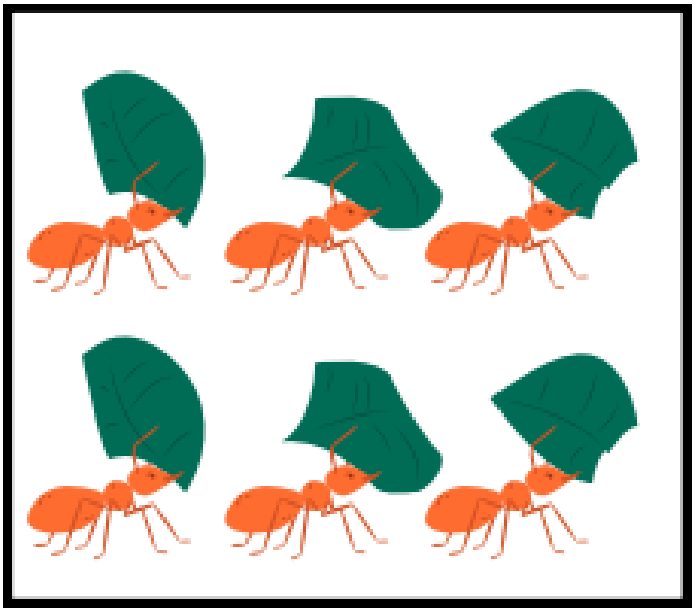

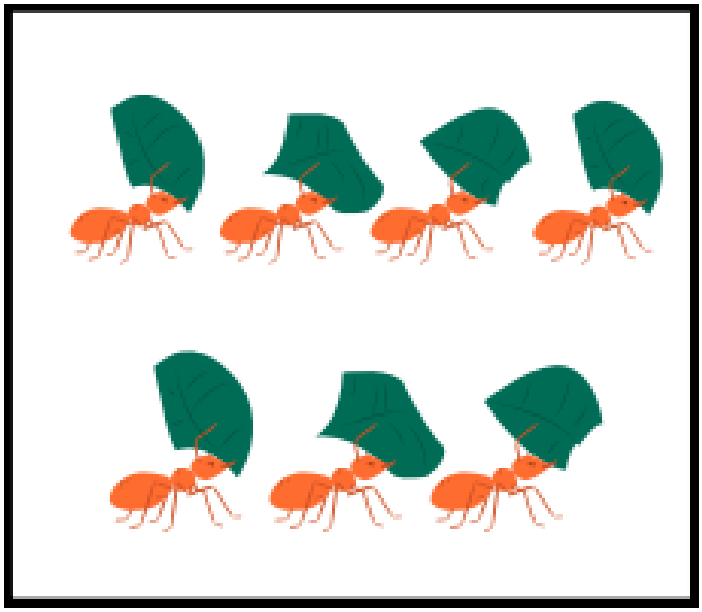

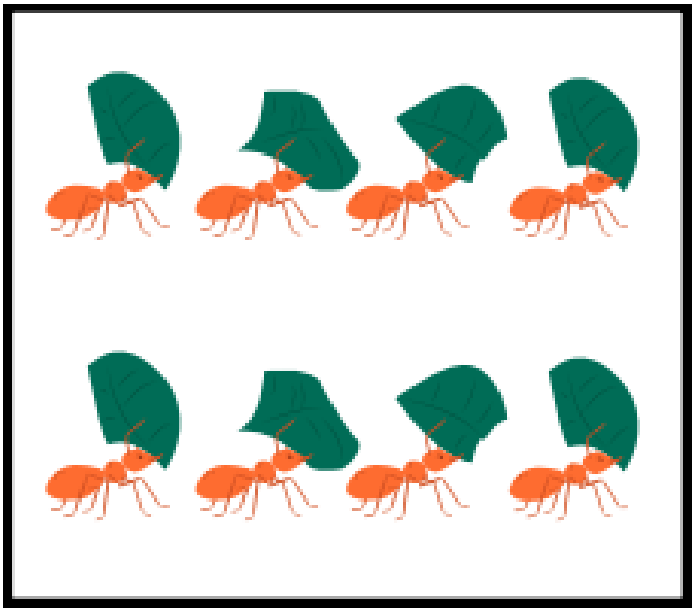

Anexo 2

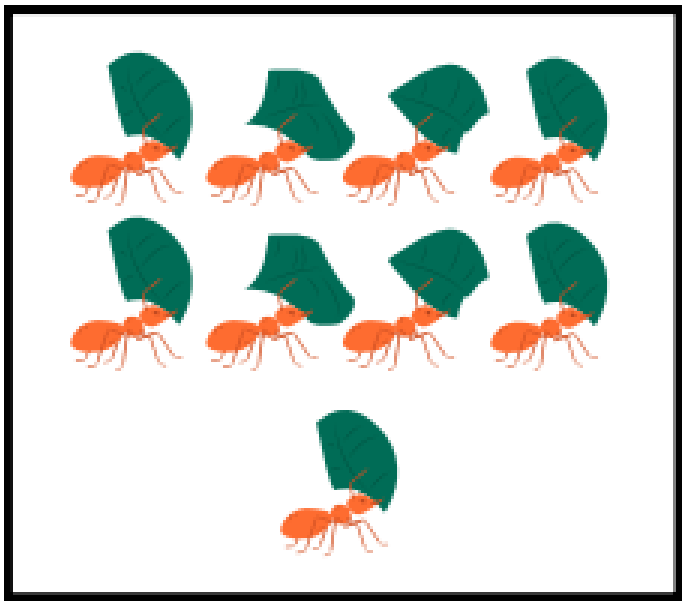

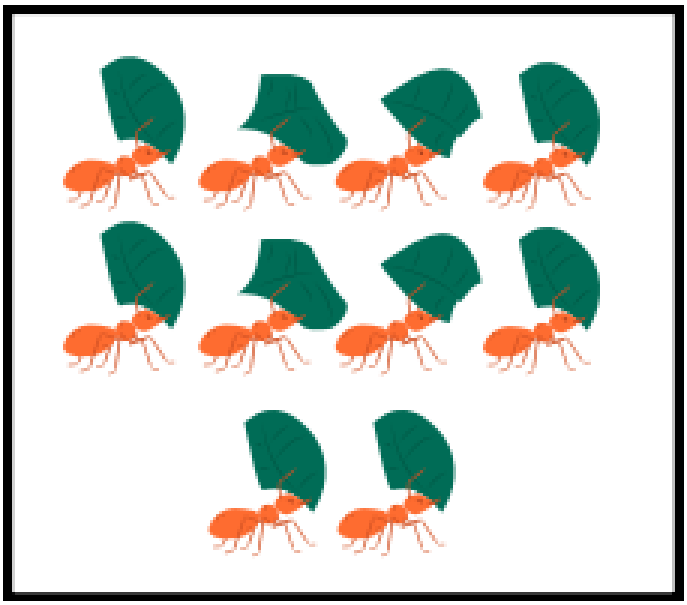

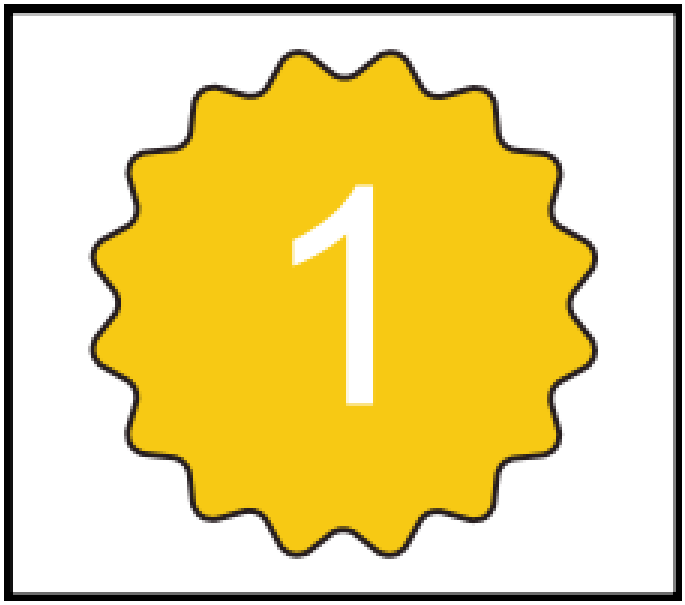

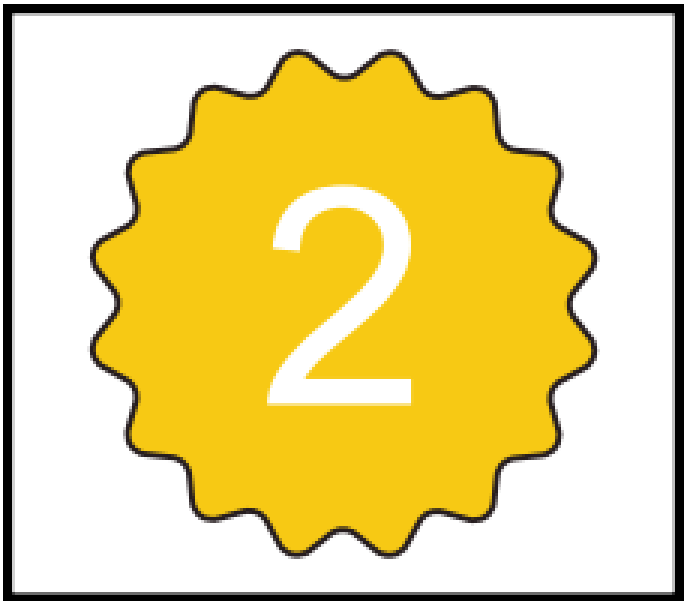

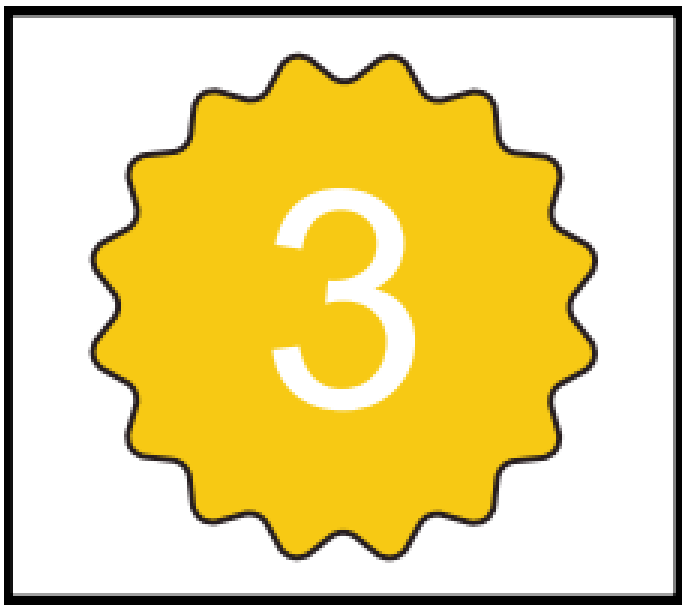

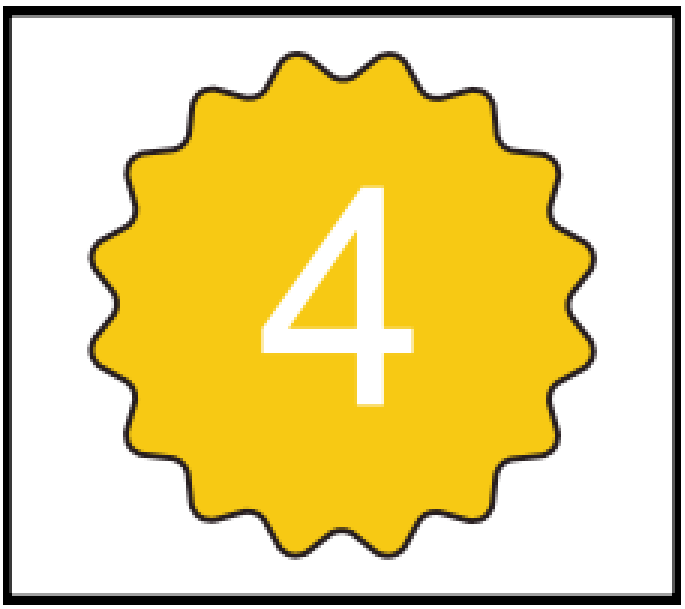

Anexo 2

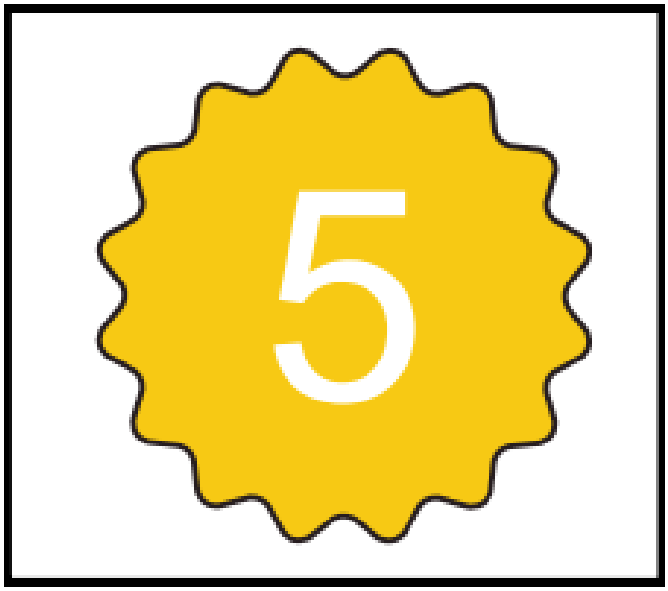

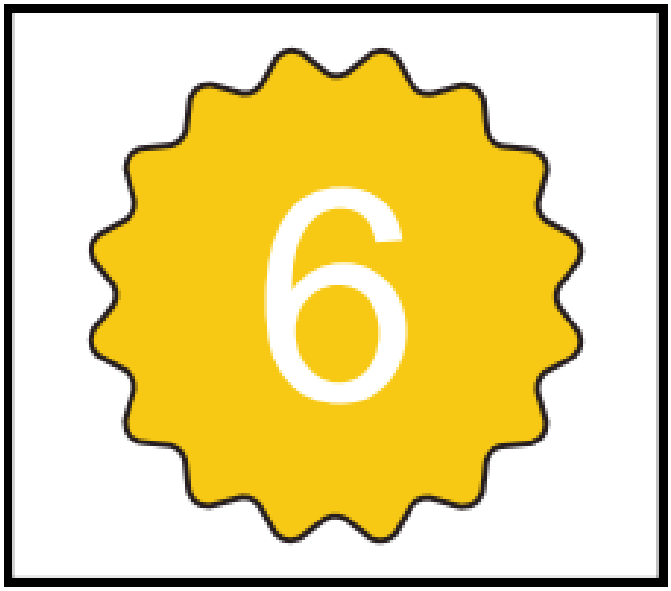

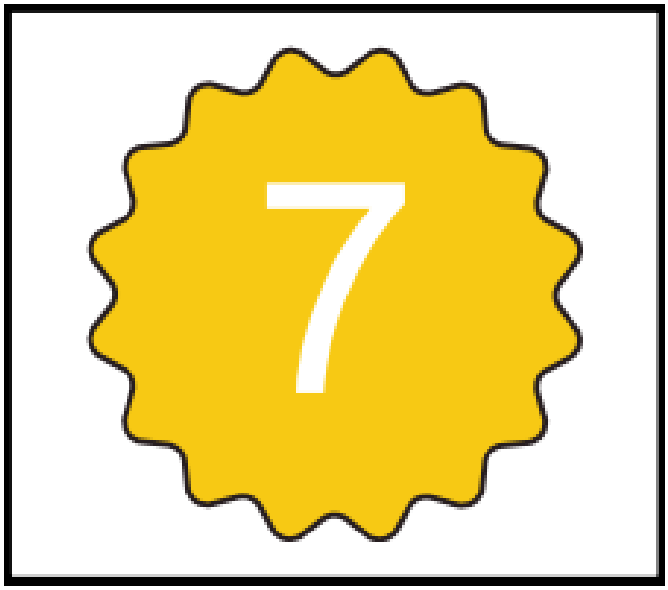

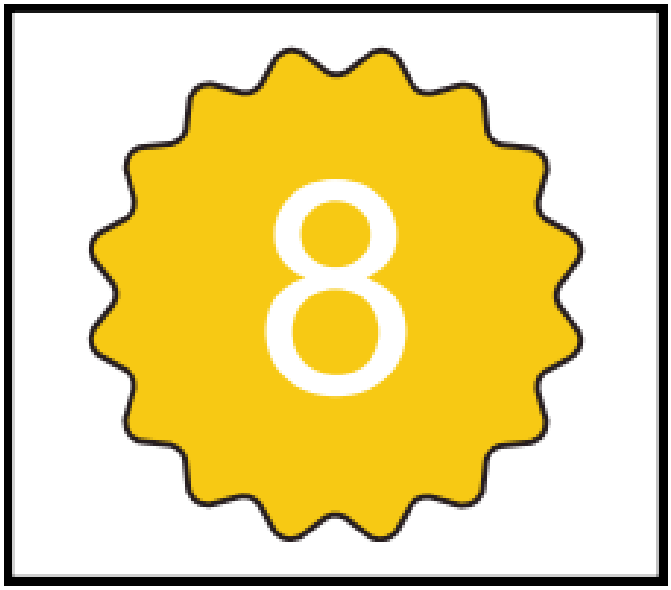

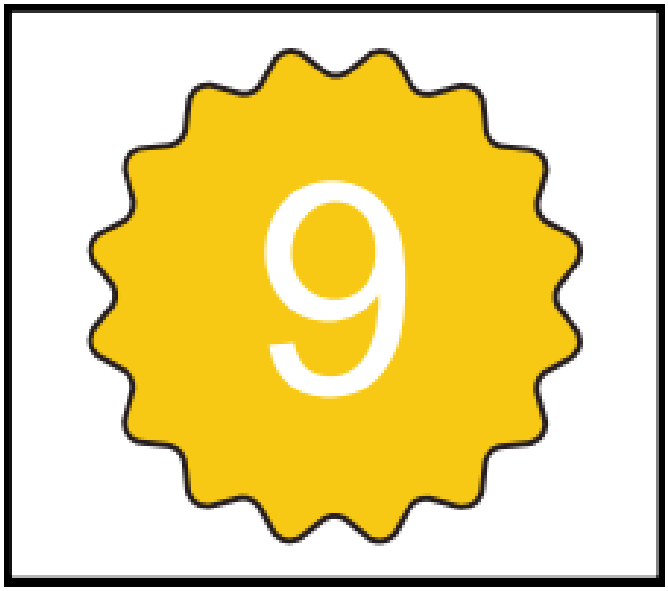

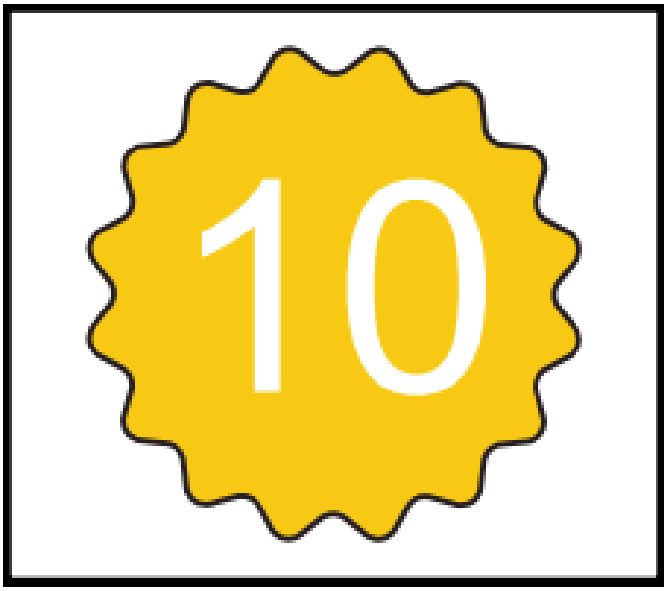

Anexo 2

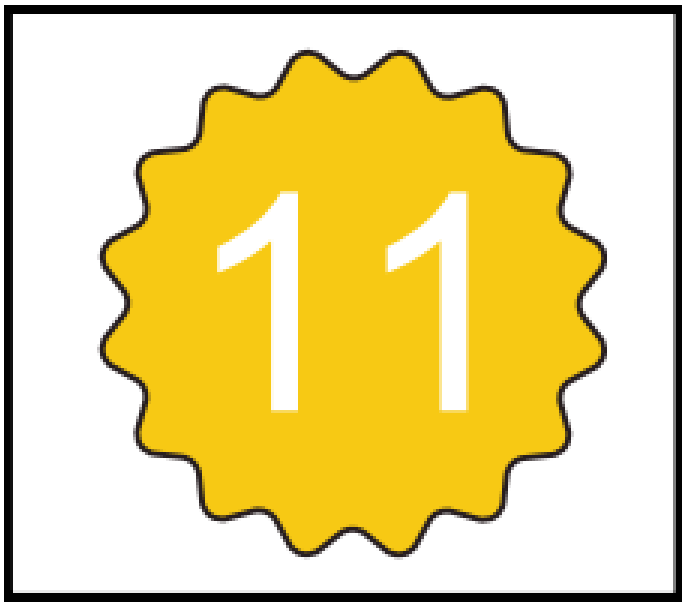

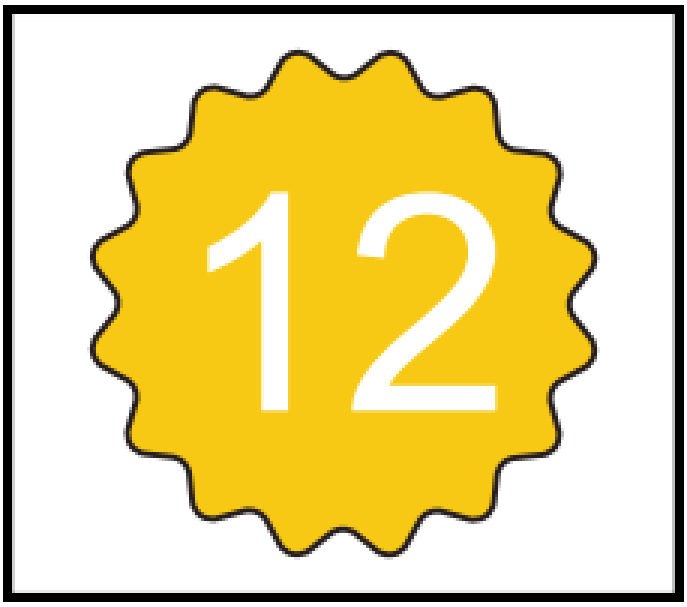

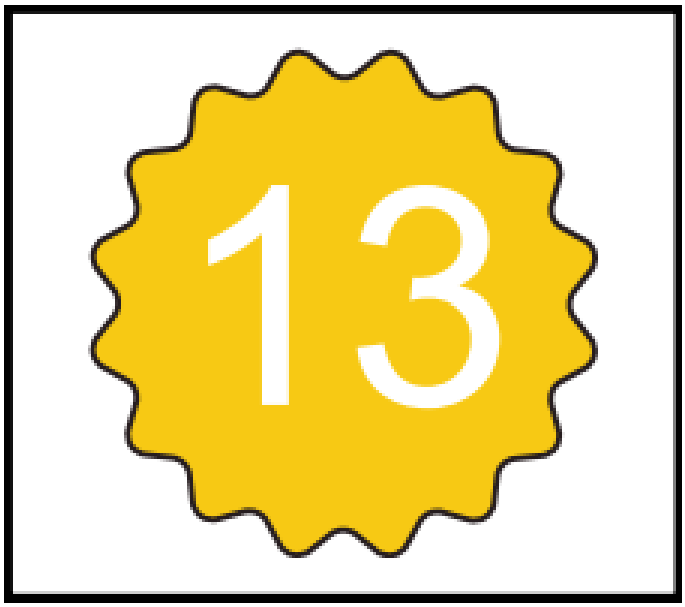

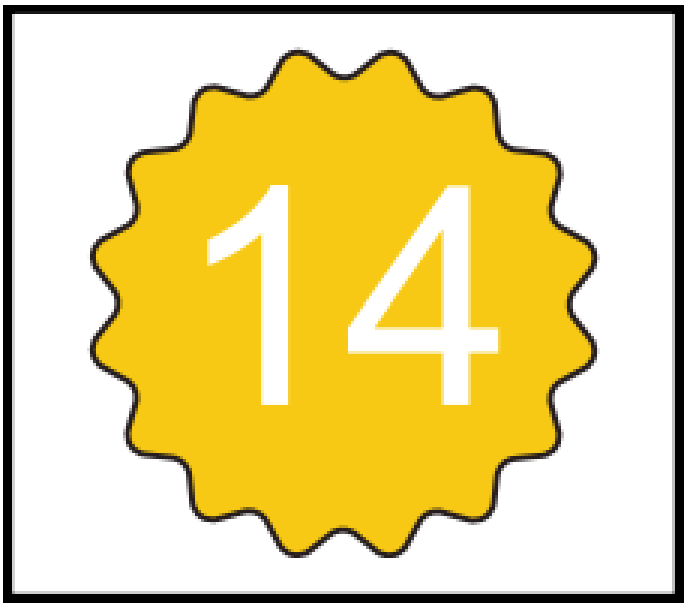

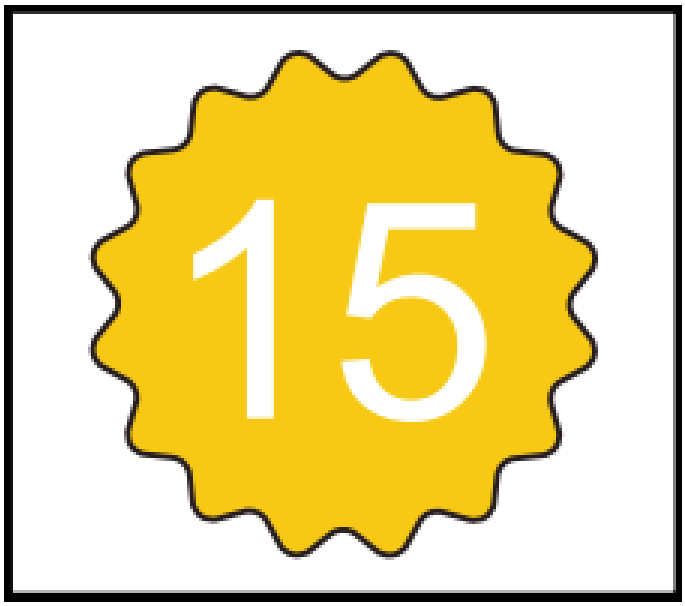

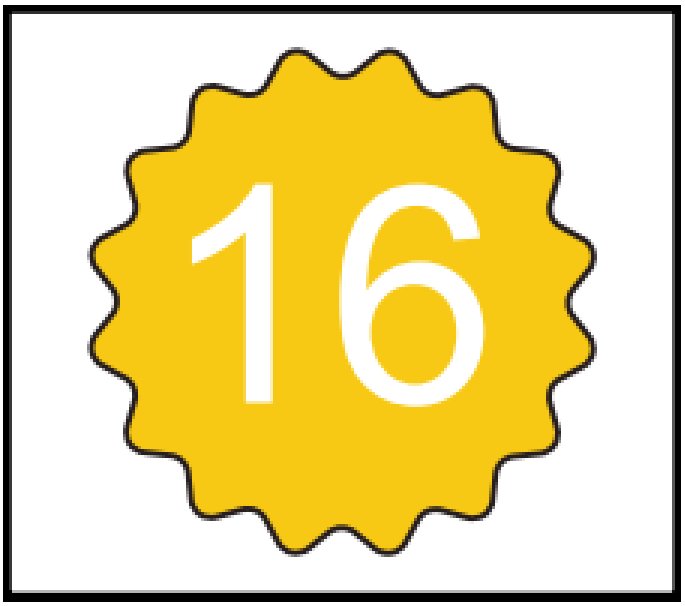

Anexo 2

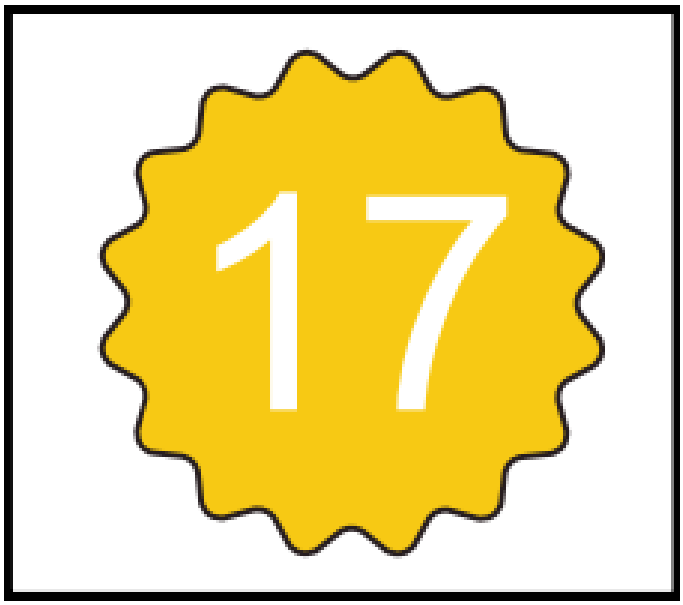

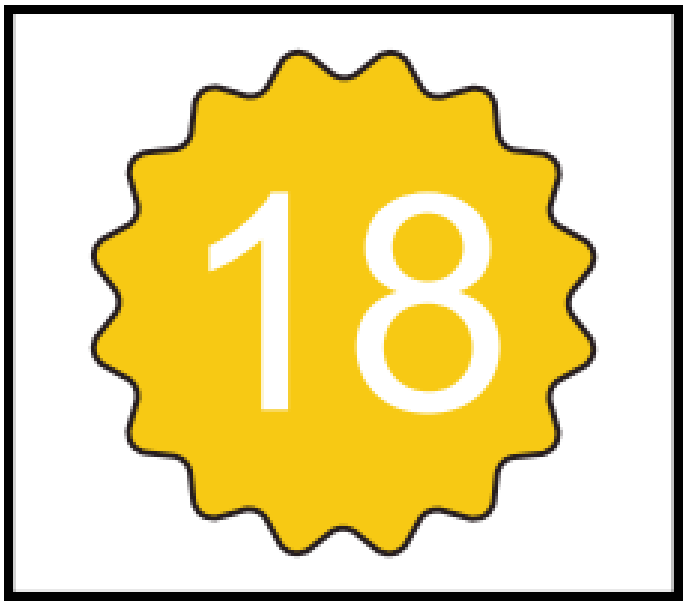

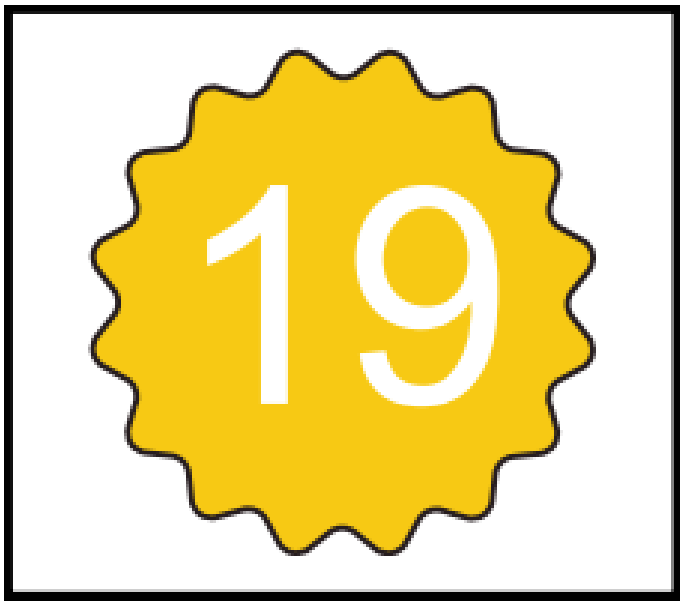

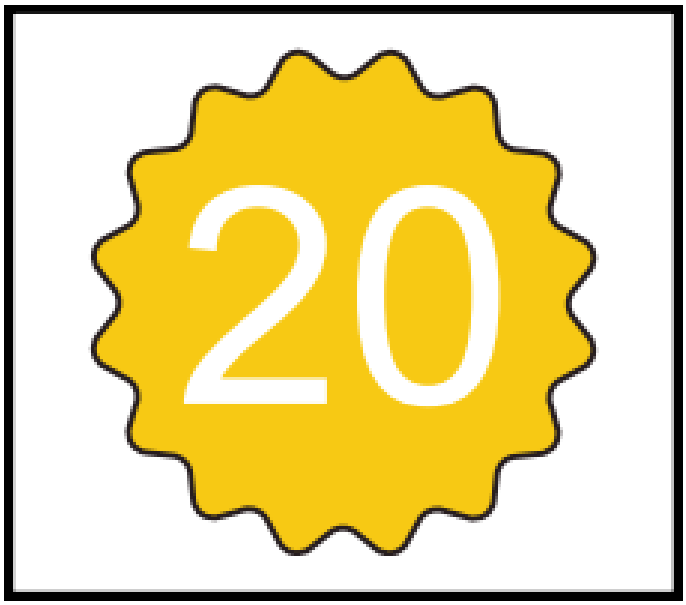

¿QUÉ HAREMOS HOY?

Hoy aprenderemos a contar y comparar cantidades para conocer más sobre los números.

Para ello, ¿qué pasos seguiremos?

1. **Recordaremos** el desafío de Juan, Pedro y Úrsula que resolvimos la clase anterior.
2. **Resolveremos** otros desafíos haciendo uso del conteo.
3. **Compartiremos** las respuestas y cómo resolvimos el desafío.
4. **Explicaremos** la estrategia que usamos y las dificultades que tuvimos al resolver el desafío.

Anexo 4 - Imágenes de las ovejas

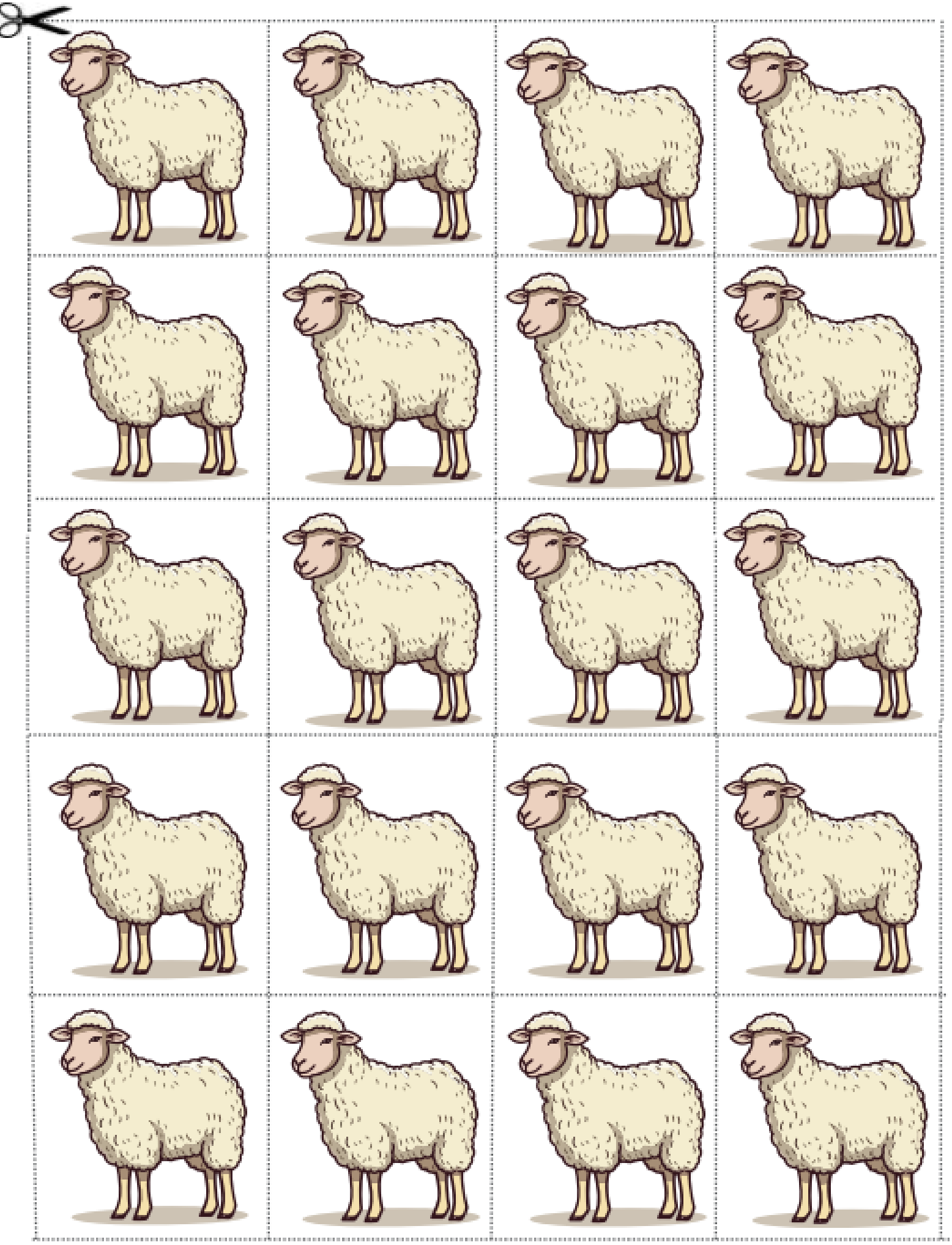

Anexo 5

Material Base 10 para cortar en papel

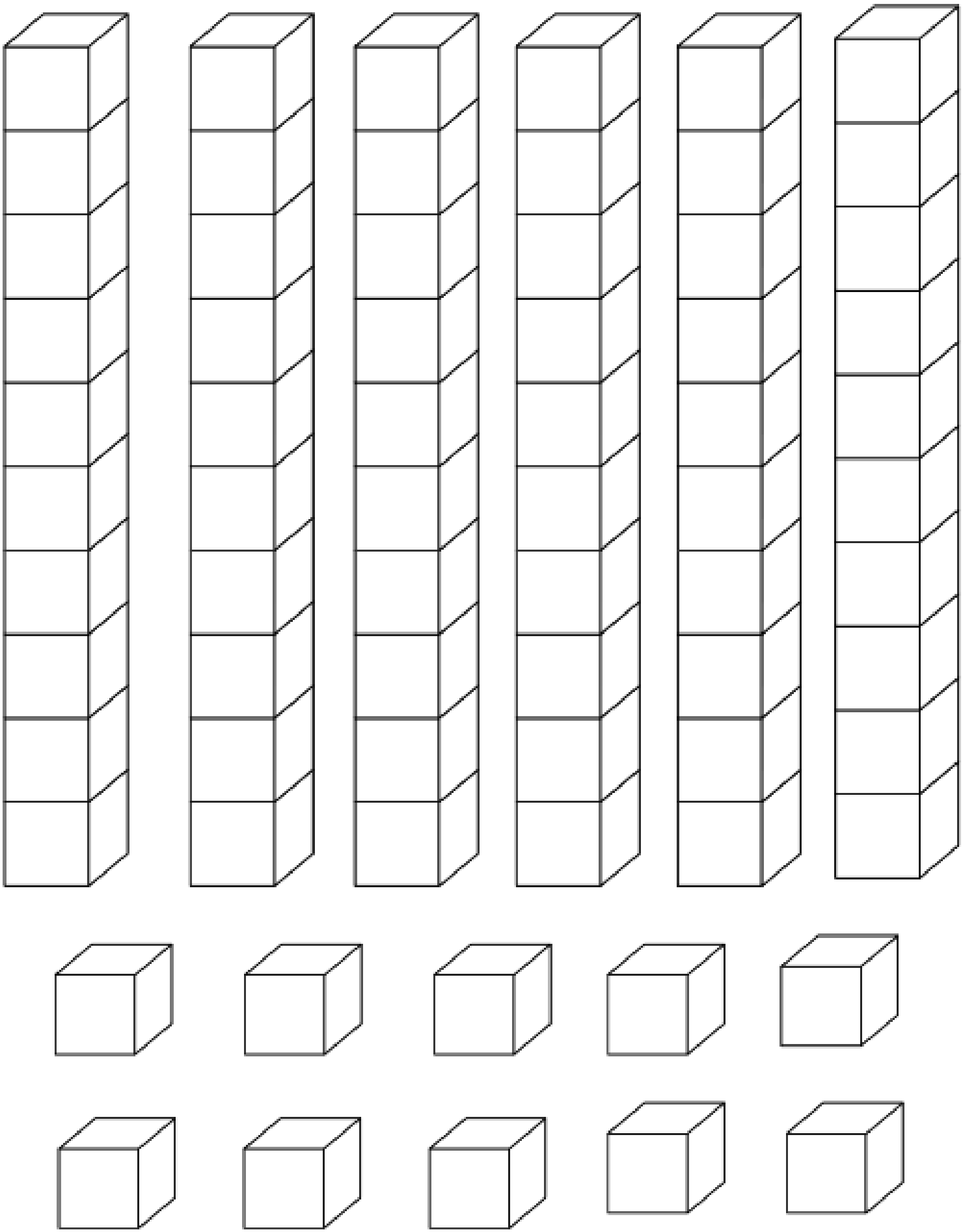

Anexo 6

Caso de Juan - Imágenes de las ovejitas

Juan fue con____ (antes)

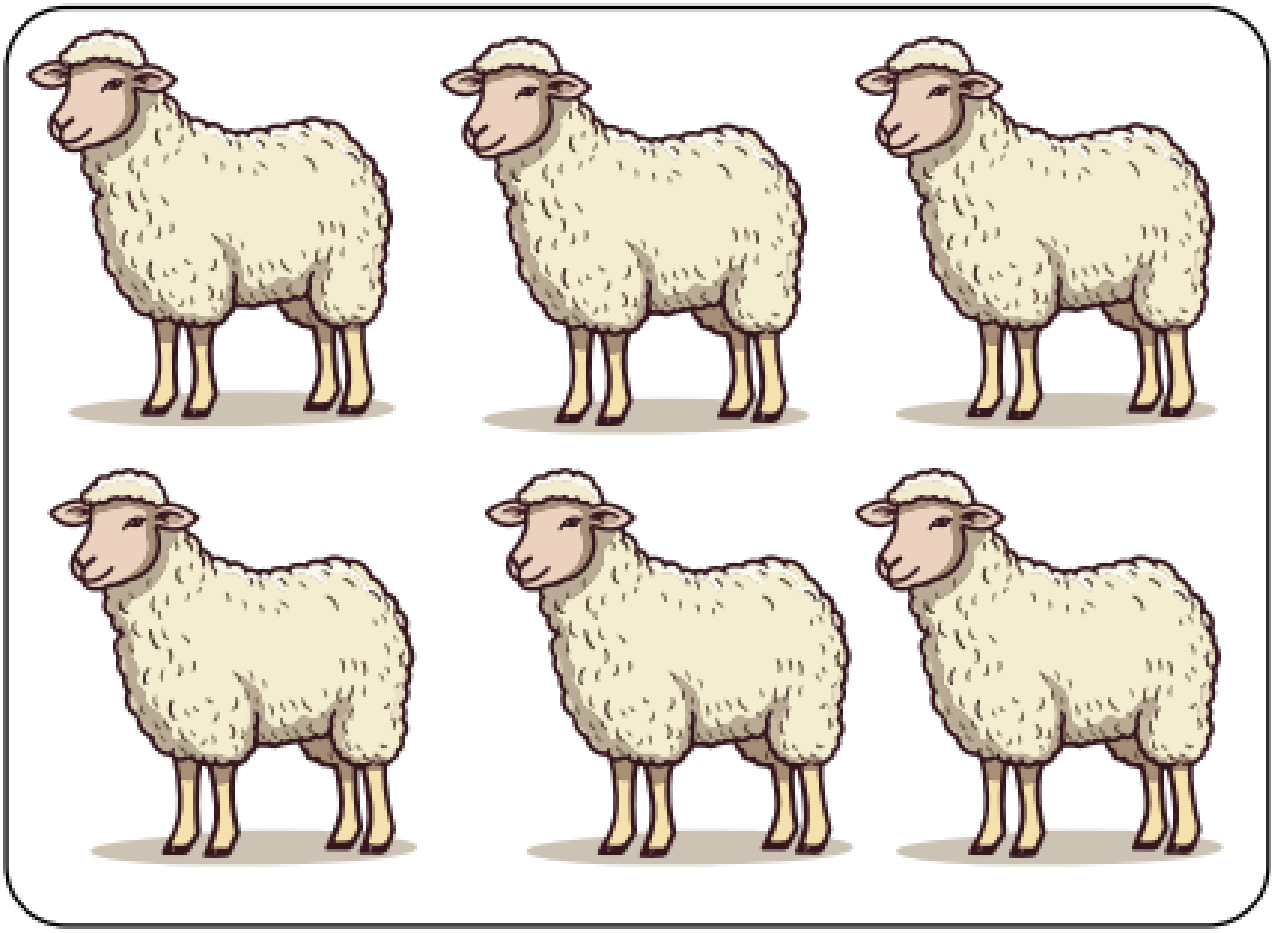

Juan vino con ____ (después)

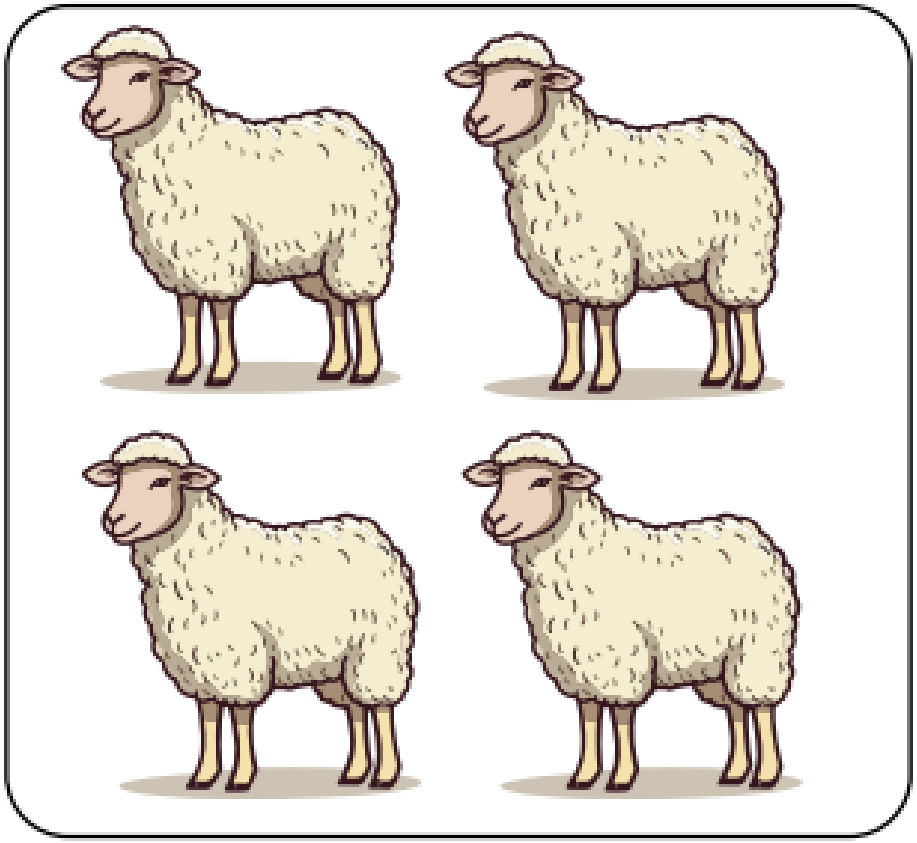

Anexo 7 (Papelote): Caso de Juan y Úrsula

El caso de Juan y Úrsula

En el **primer día**, Juan y Ursula han salido juntos a pastar a sus animales. Observa la cantidad de animales con la que fueron y regresaron.

JUAN

Fue con

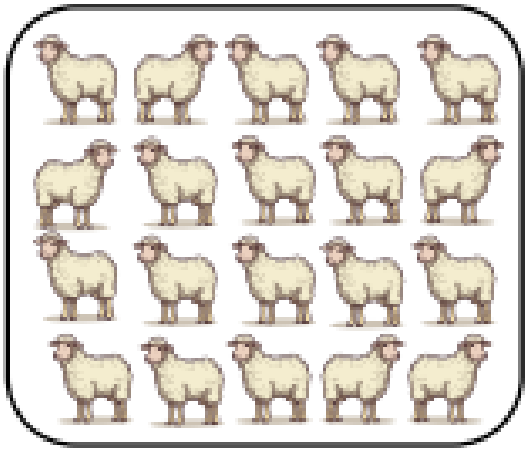

Vino con

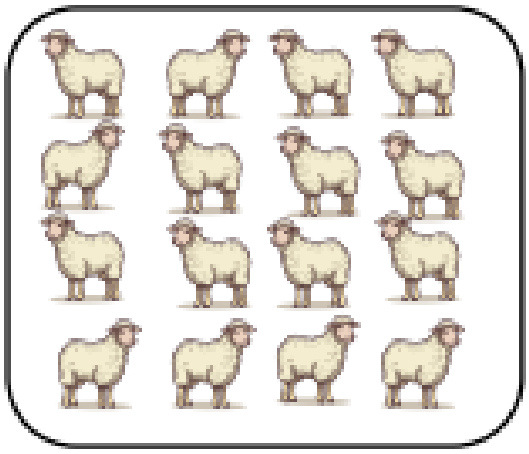

ÚRSULA

Fue con

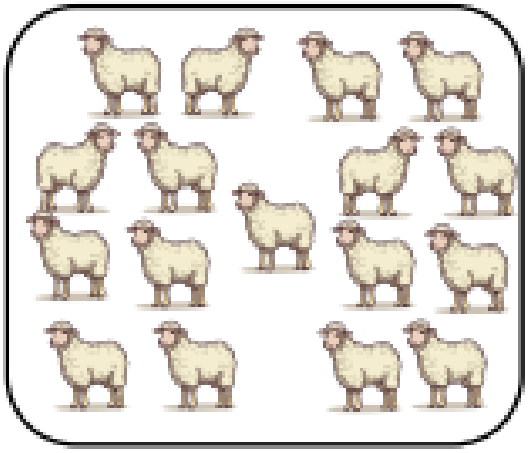

Vino con

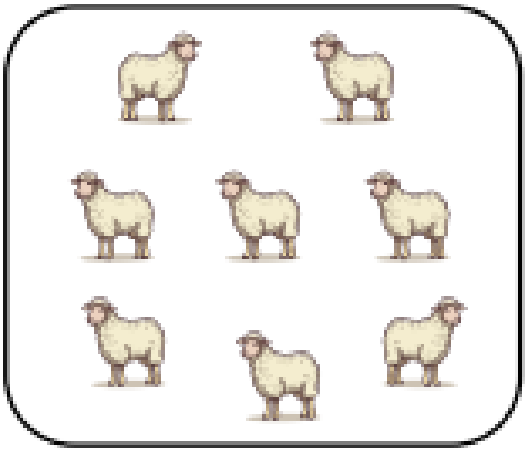

Desafío:

- ¿Se habrá perdido algún animal de Juan y Úrsula después de pastar?
- ¿Qué harías para saber la cantidad que perdieron?
- ¿Cómo lo harías

Anexo 8 (Papelote): Trabajo en equipo

3.

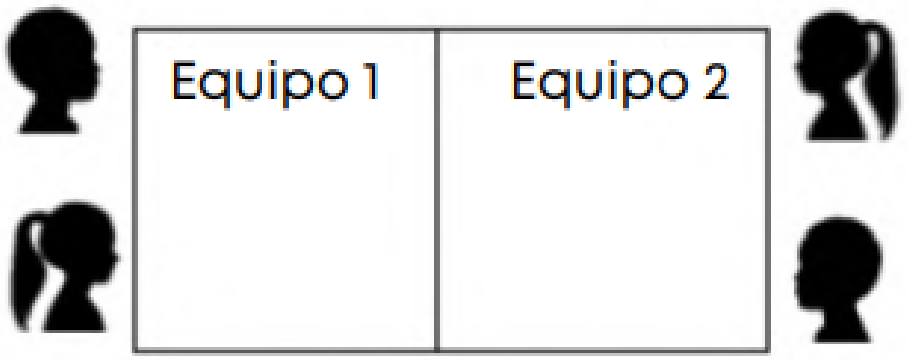

Busca otro equipo de trabajo, y **cuéntale** cuál fue la estrategia que han empleado para resolver el problema. Organicen sus carpetas como vean necesario para poder compartir. (Tienen 15 minutos para esta actividad)

Anexo 9 : Tablas para estudiantes

	Antes	Después	Aumentó o disminuyó	Cuánto aumentó o cuánto disminuyo
JUAN				
ÚRSULA				

	Antes	Después	Aumentó o disminuyó	Cuánto aumentó o cuánto disminuyo
JUAN				
ÚRSULA				

	Antes	Después	Aumentó o disminuyó	Cuánto aumentó o cuánto disminuyo
JUAN				
ÚRSULA				

Anexo 10 (Papelote): Tabla para resolución

	Antes	Después	Aumentó o disminuyó	Cuánto aumentó o disminuyó
Juan				
Úrsula				

Anexo 11 (Papelote): Caso de la sesión

El caso de Pedro, Juan y Úrsula

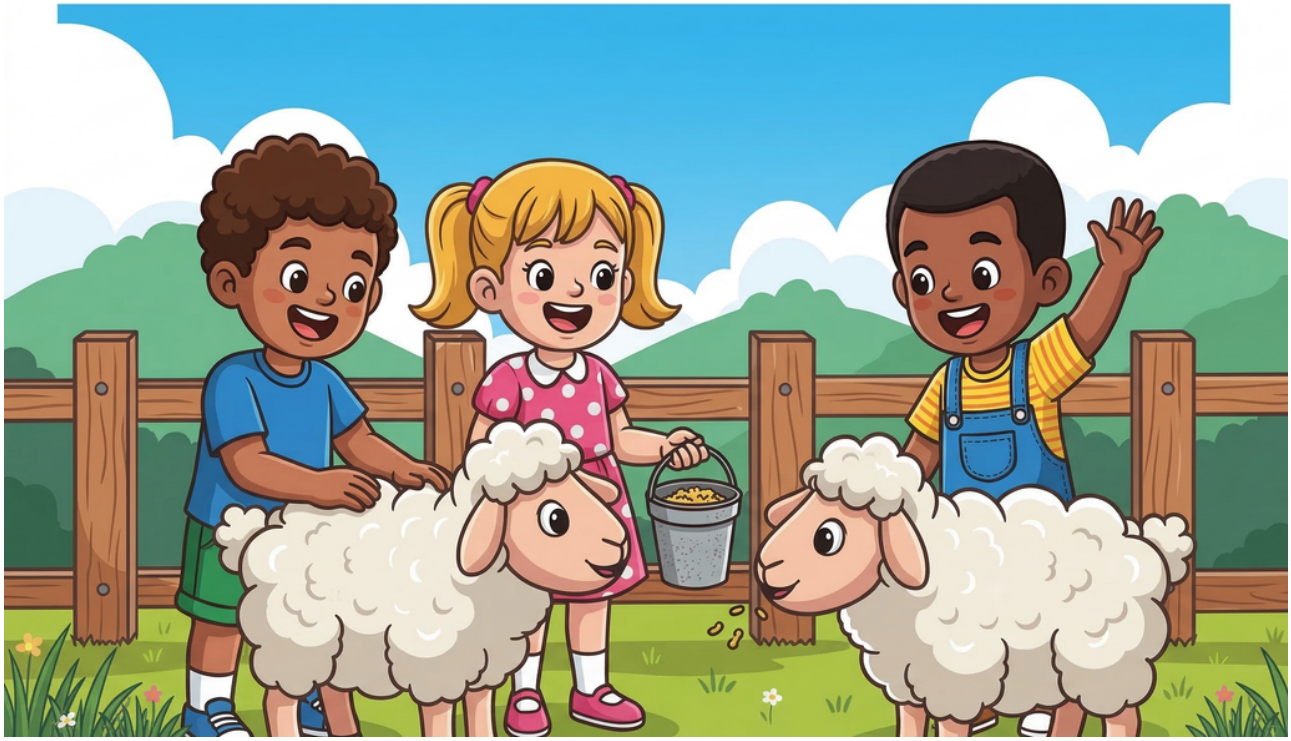

Pedro, Juan y Úrsula son tres primos. Ellos viven en la comunidad de Santa Cruz en Cajabamba junto a sus familias.

Ellos crían animales para comerlos, venderlos o intercambiarlos por otros productos que no tienen. Un día, los padres de estos tres primos les dieron una nueva responsabilidad en sus hogares: pastar a sus animales para que se alimenten cada tarde. Sus padres les pidieron cuidar que no se pierda ningún animal en el camino o que se lleven otros animales por confusión.

Desafío: Tenemos que ayudar a Pedro, Juan y a Úrsula a contar y saber si se les perdió algún animal o se llevaron otros animales por confusión.